Развивающие задания.

Задание 1

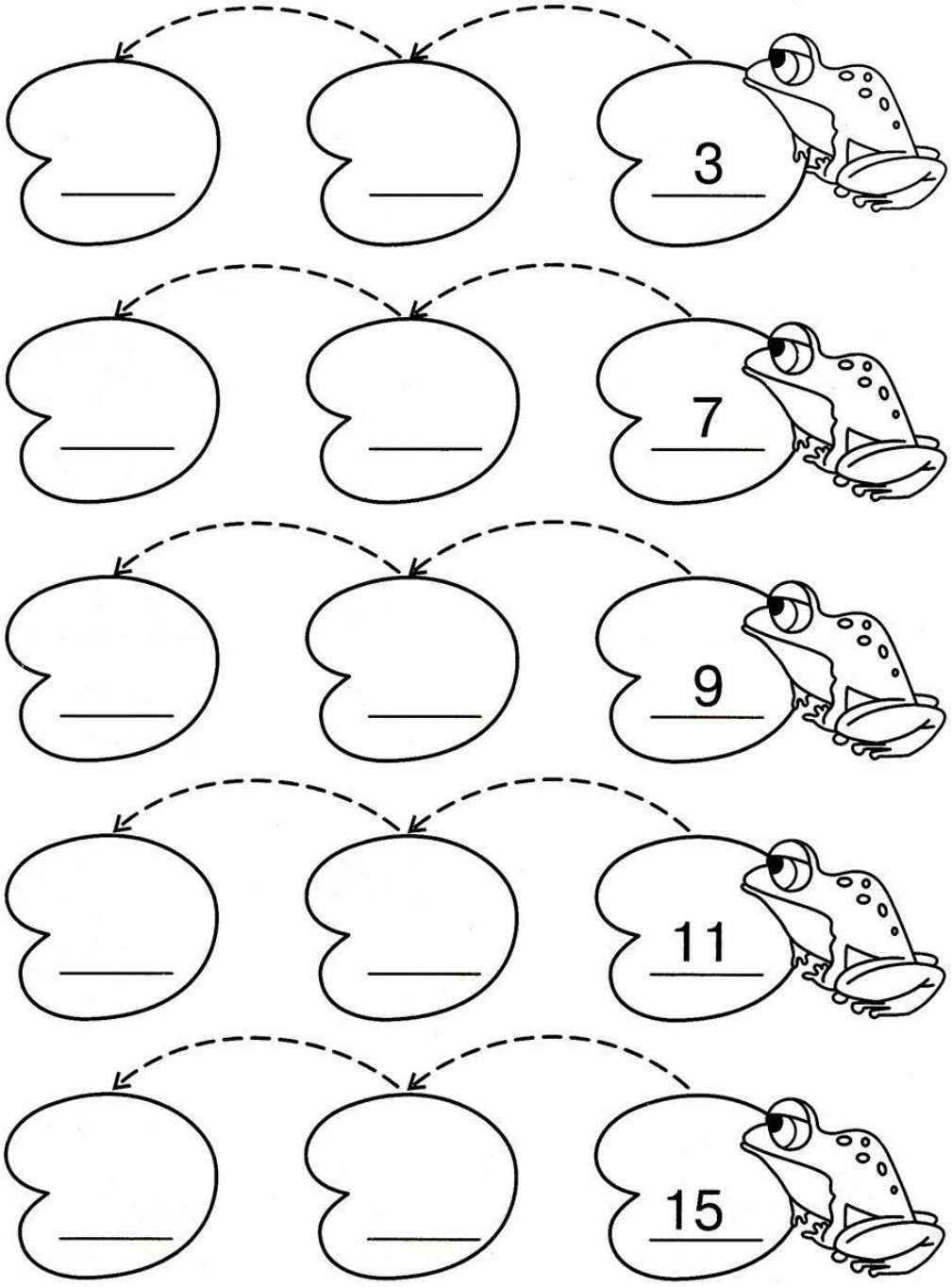

Прыгающие лягушки

Впиши пропущенные числа. Отсчёт веди в обратном порядке!

kladraz.ru

Задание 2

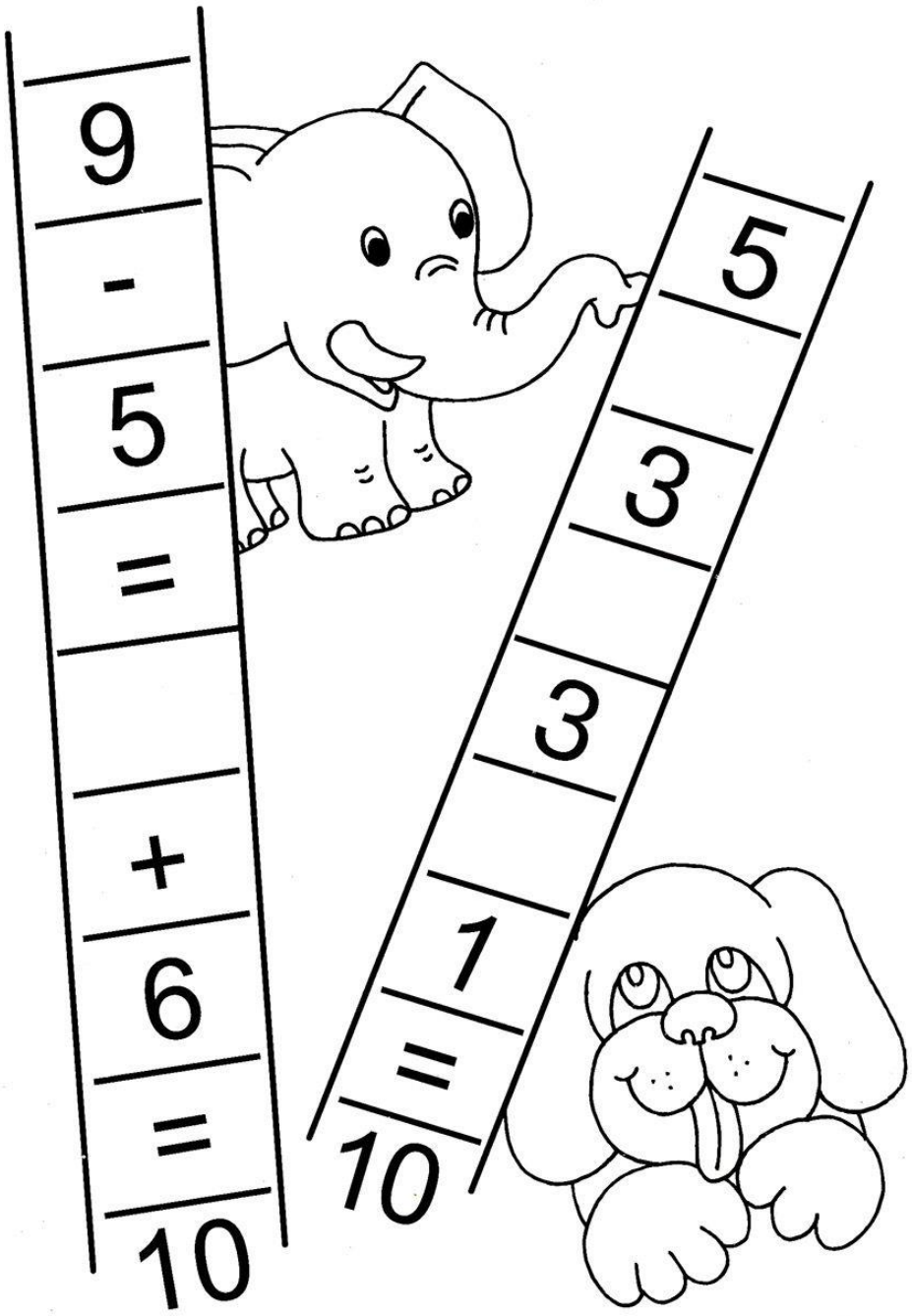

Лесенки-чудесенки

Впиши пропущенные цифры и математические знаки.

kladraz.ru

Задание 3

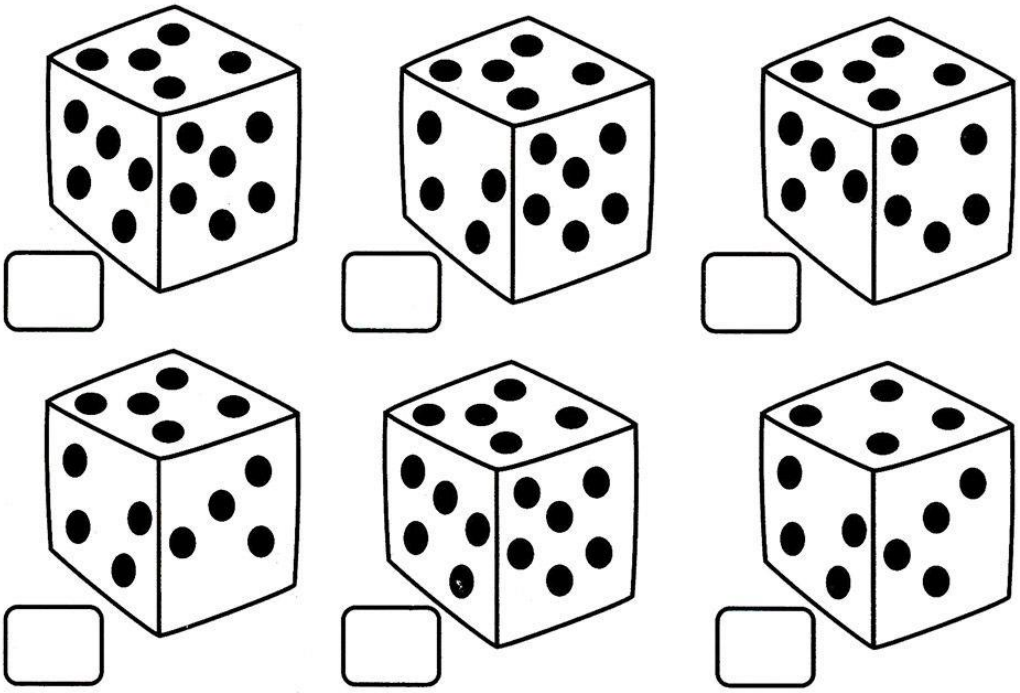

Считалочка

Сосчитай точки на кубиках. Результаты впиши в окошки.

kladraz.ru

Задание 4

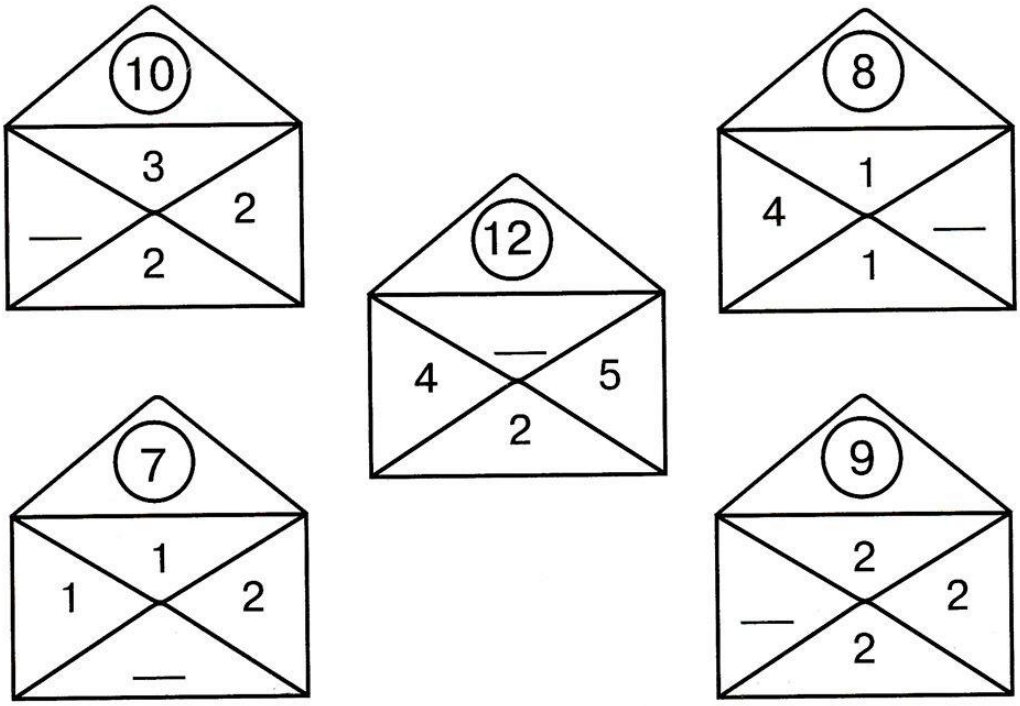

Почтовая считалочка

Напиши пропущенные цифры на каждом конверте так, чтобы в сумме получилось число в кружочке.

kladraz.ru

Задание 5

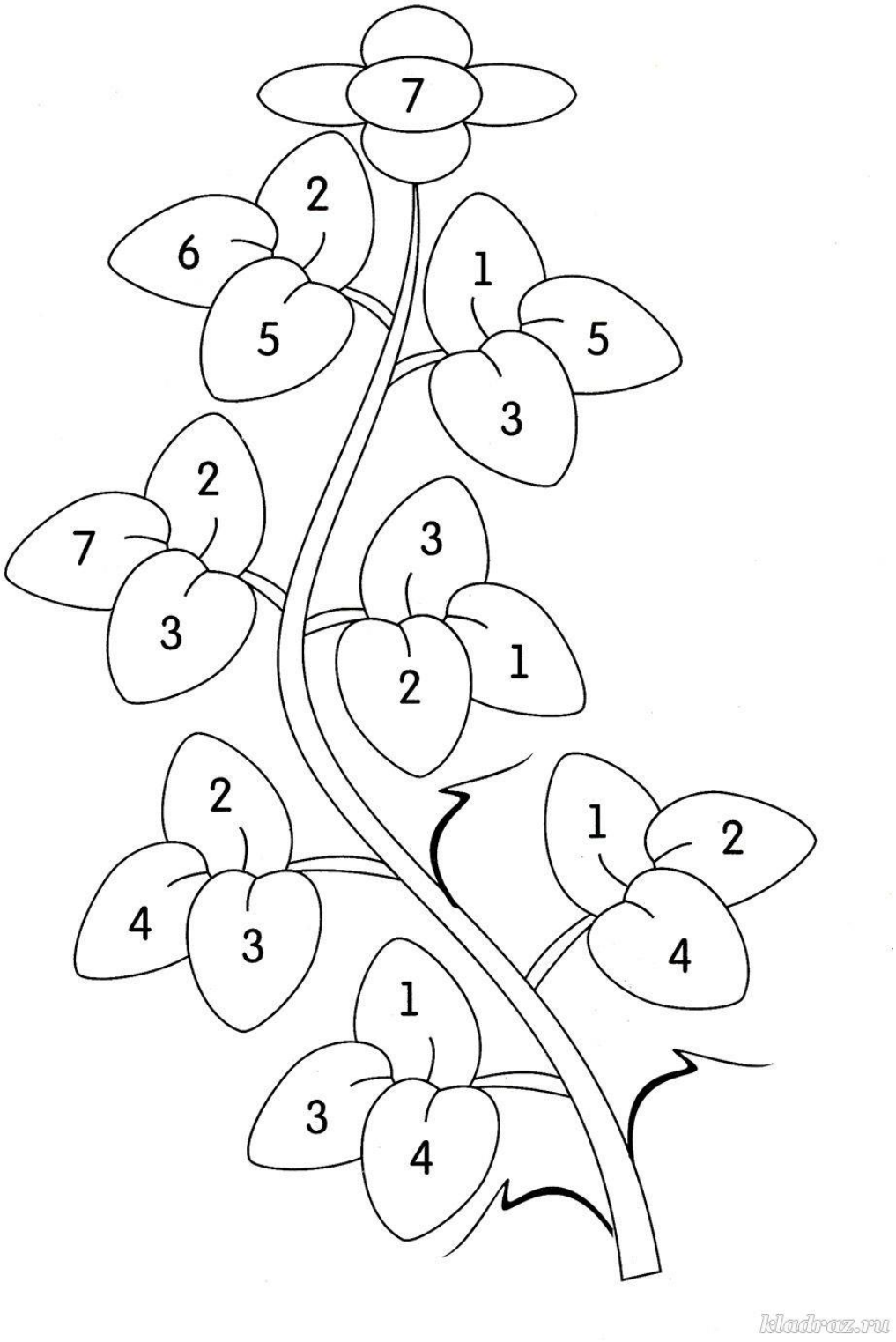

Считалочка

Раскрась листочки, сумма чисел на которых равна 7.

Задание 6

Волшебные квадраты

Реши примеры и заполни квадраты

8	–	3	=	
+		–		+
4	+	1	=	
=		=		=
	–	2	=	10

	–	13	=	7
+		–		+
4	+	8	=	12
=		=		=
24	–	5	=	

kladraz.ru

Задание 7

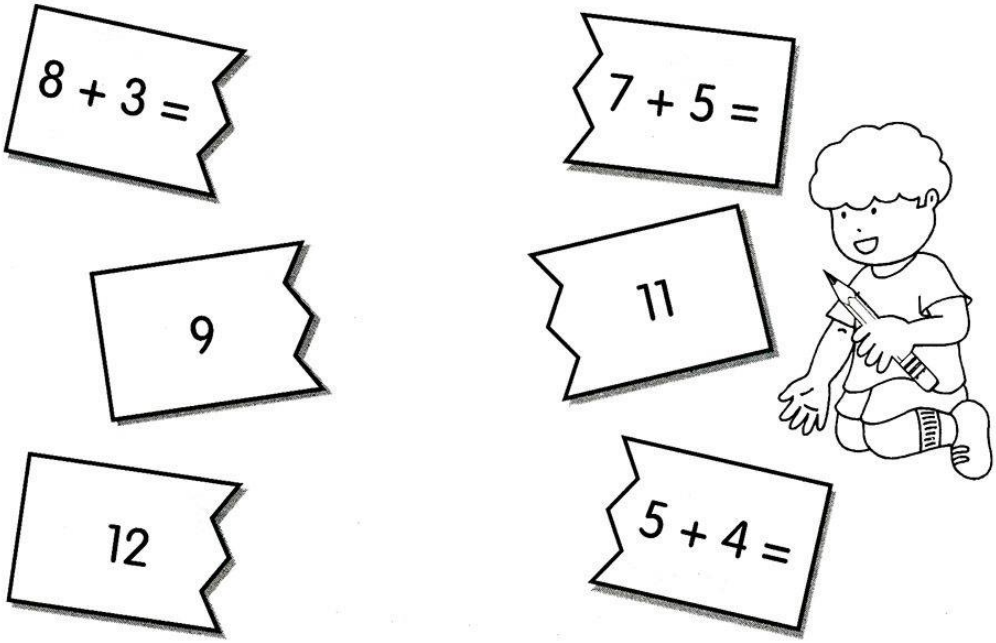

Разорванные листочки

Реши примеры и соедини их с ответами

kladraz.ru

Задание 8

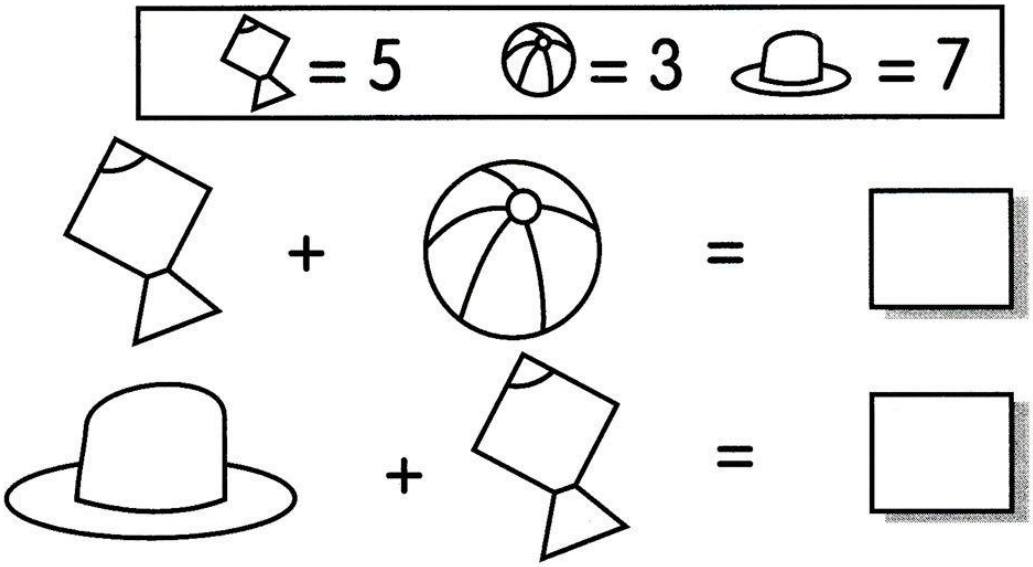

Весёлый счёт

Реши примеры, пользуясь подсказкой в рамке

kladraz.ru

Задание 9

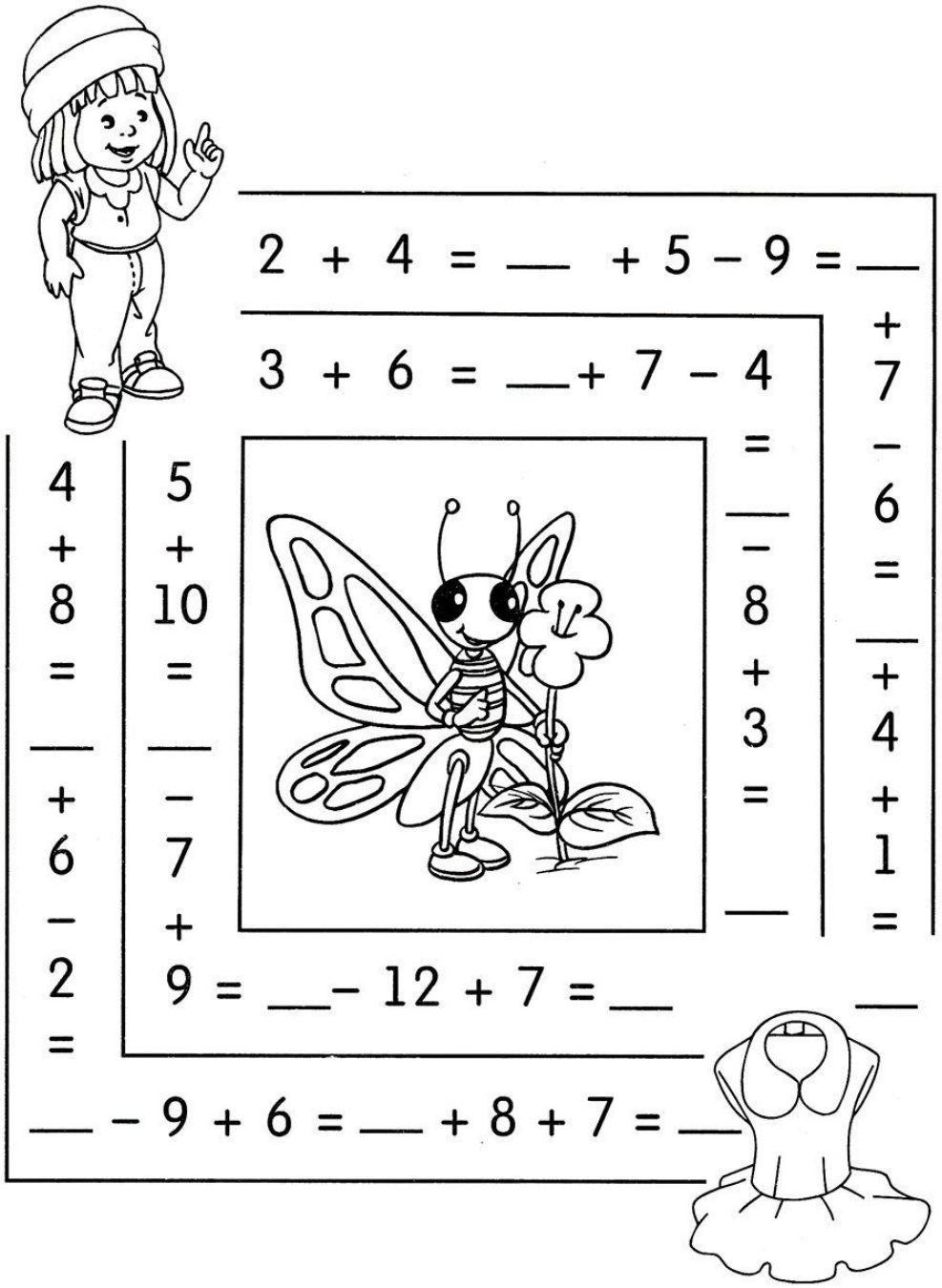

Лабиринт

Помоги девочке добраться до платья. Она должна идти по дорожке, на которой в результате получится 8

kladraz.ru

Задание 10

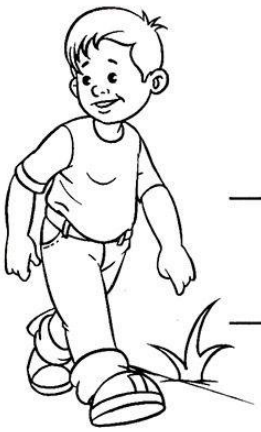

Лабиринт

Помоги мальчику добраться до велосипеда. Он должен идти по дорожке, на которой в результате получится 5

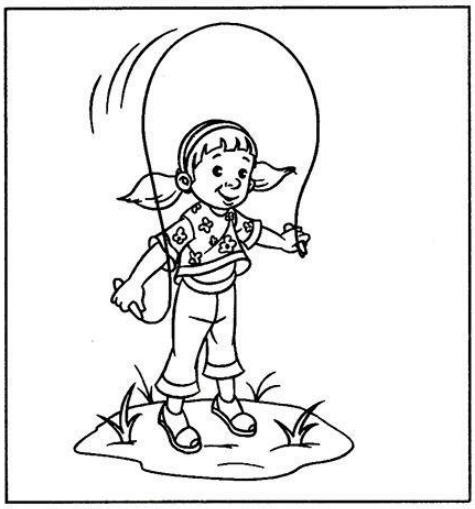

4 + 5 = ___ – 3 + 8 = ___

2 + 5 = ___ + 2 – 9 = ___

5 + 3 = ___

+ 5 – 3 =

8 – 2 = ___

– 5 + 7 = ___ + 3 – 6 = ___

___ + 5 – 4 = ___ – 6 + 5 = ___

– 7 + 5 = ___

– 2 + 7 = ___

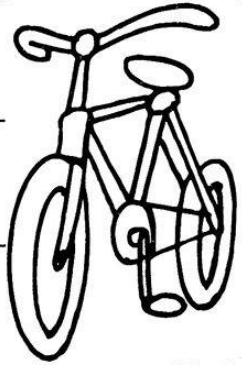

kladraz.ru

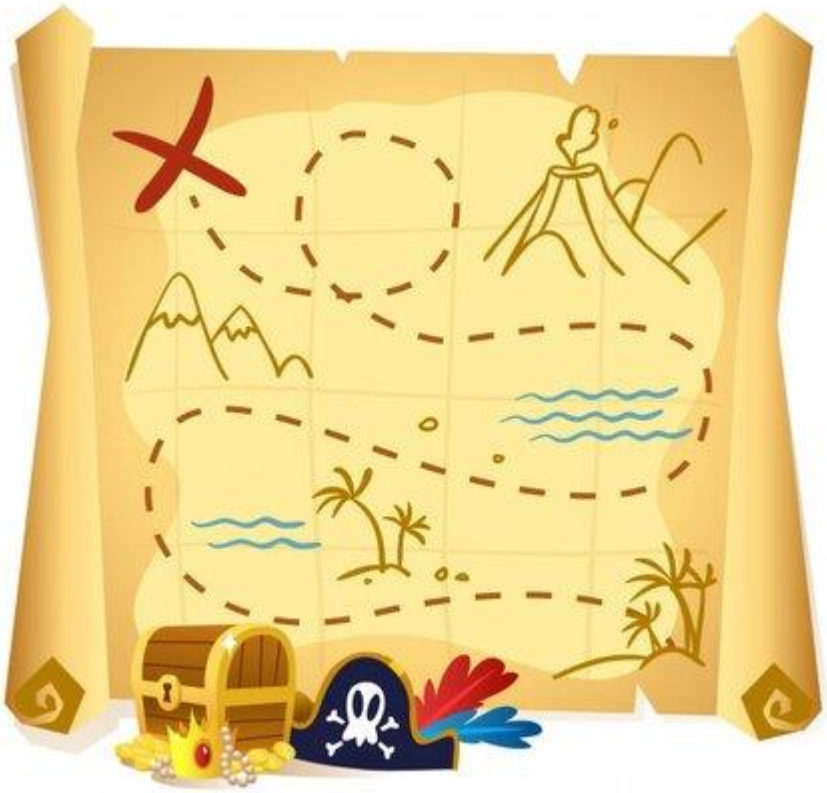

₽Яндекс Директ Квест для детей и взрослых домаСкрыть объявление

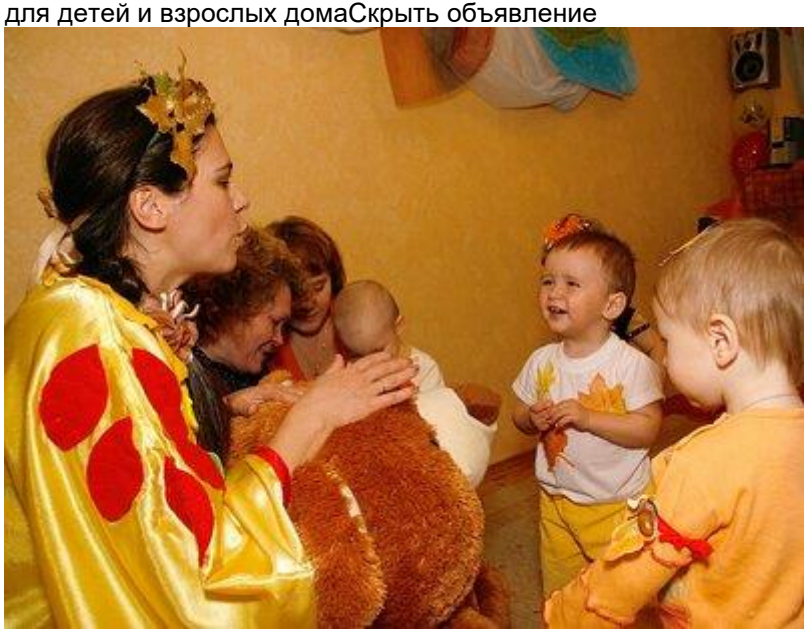

Онлайн-вебинар для педагогов18+Скрыть объявление

Задание 11

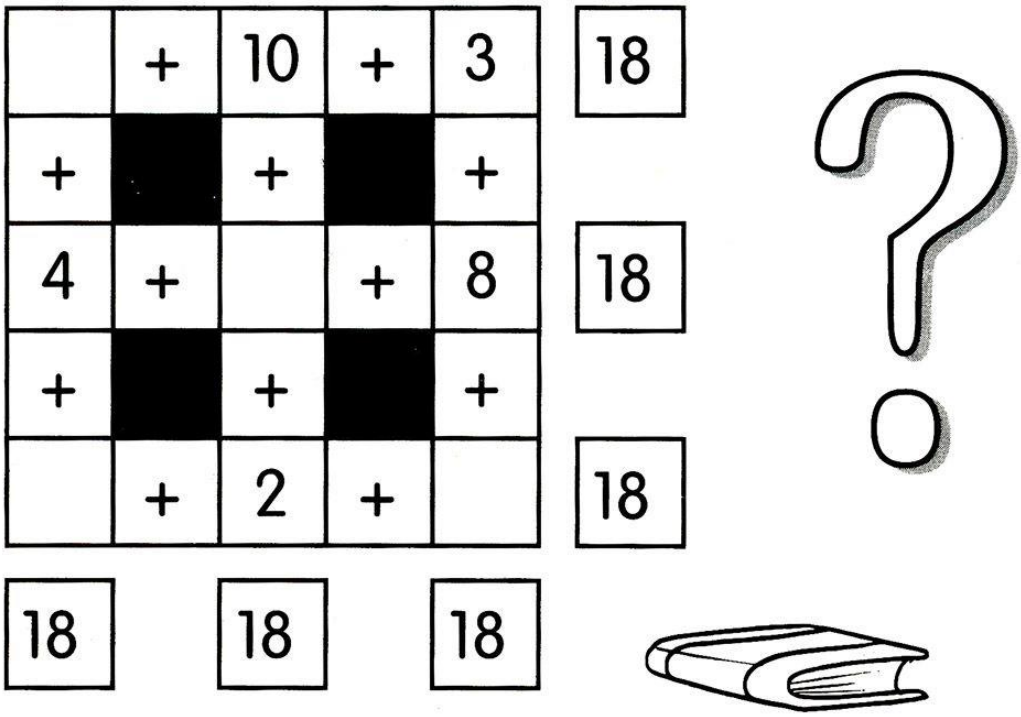

Восемнадцать

Впиши числа так, чтобы в каждой строчке и в каждой колонке получилось 18

kladraz.ru

Задание 12

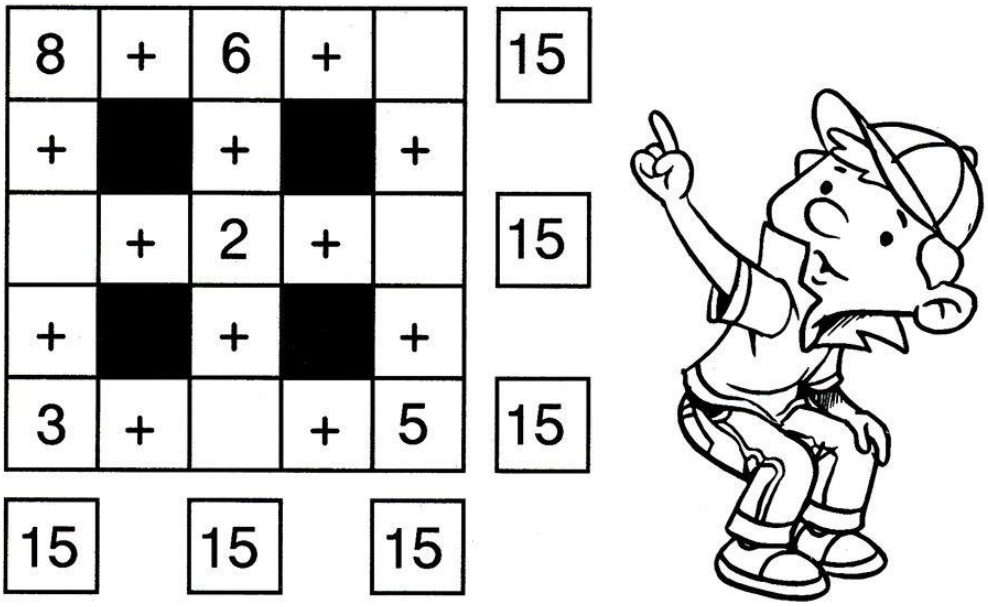

Пятнадцать

Заполни табличку таким образом, чтобы в каждом ряду и в каждой колонке сумма равнялась 15

kladraz.ru

Задание 13

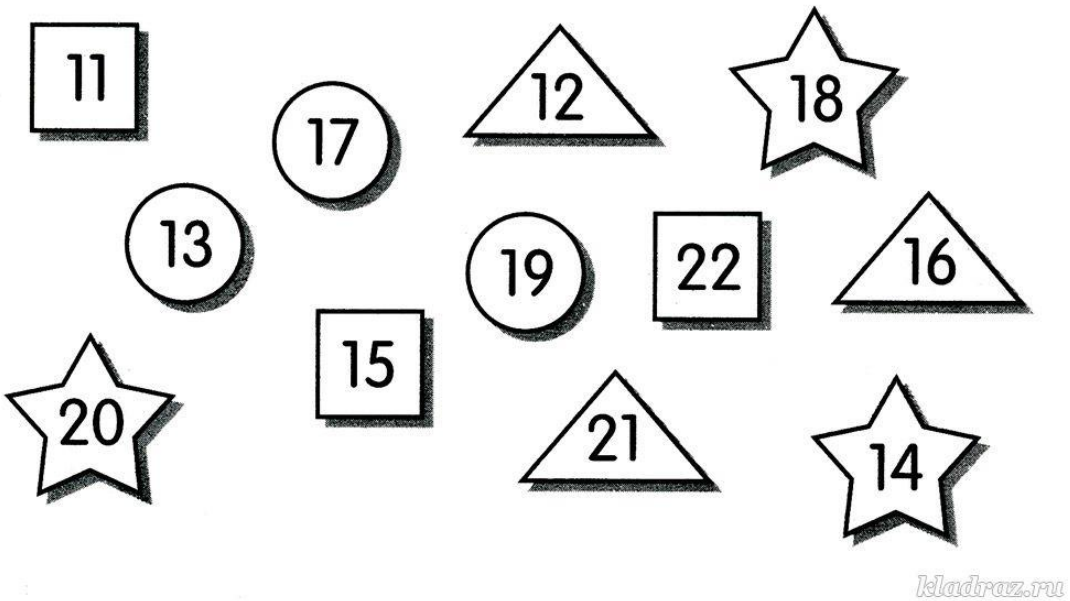

Один за другим

Напиши цифры в правильном порядке

Задание 14

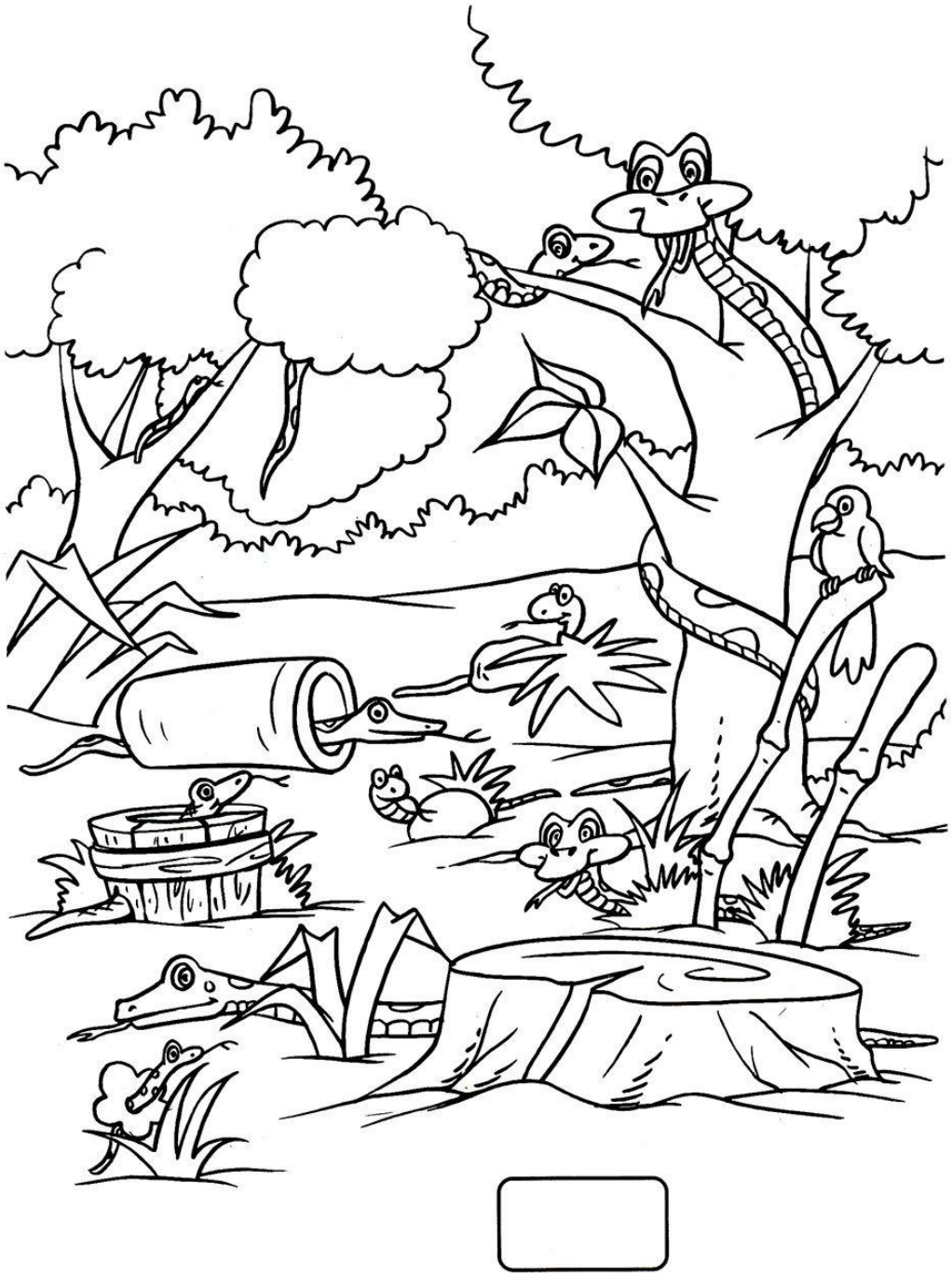

Змеи

Сколько здесь змей? Ответ впиши в окошко

kladraz.ru

Задание 15

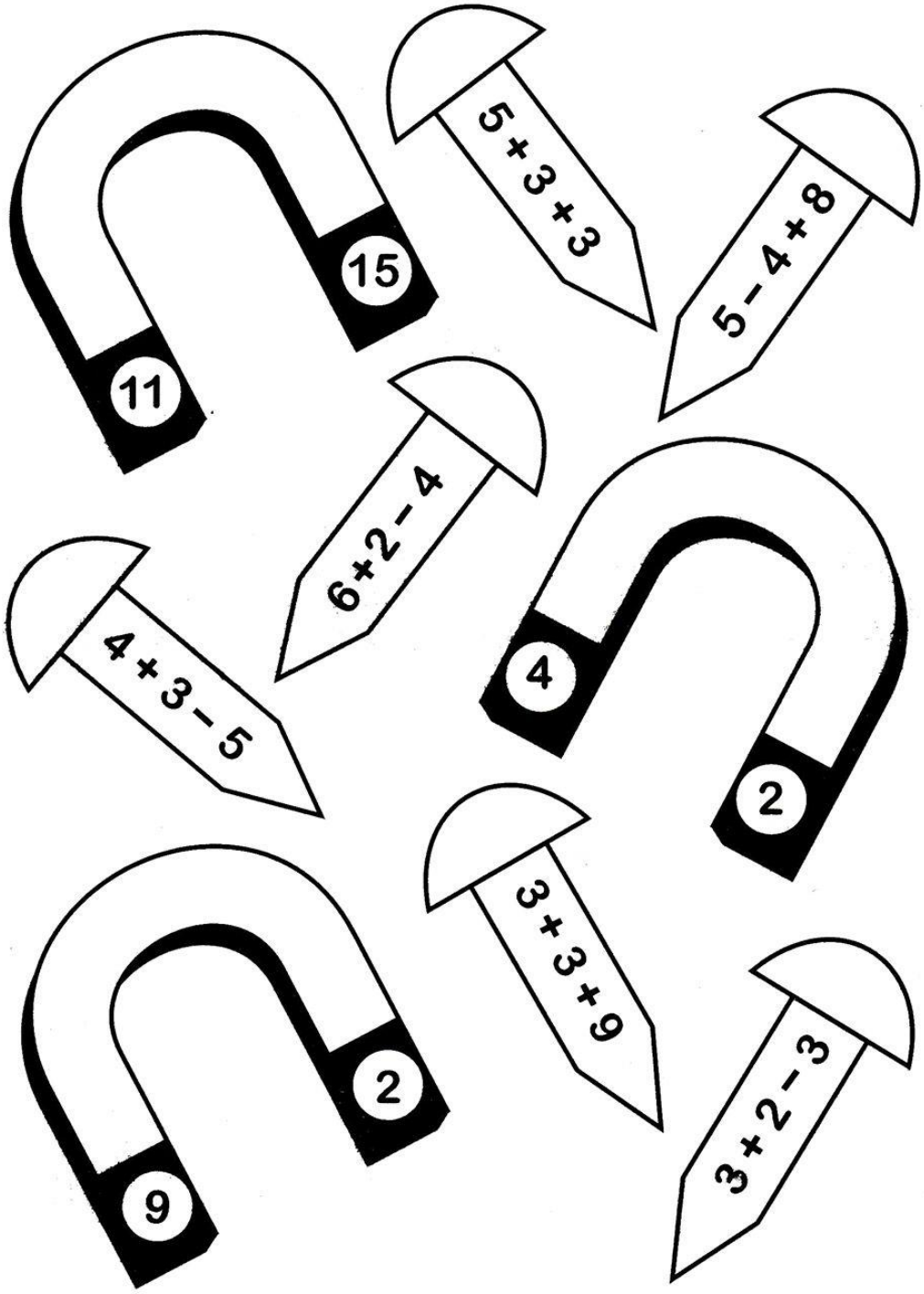

Магниты

Реши примеры и соедини каждый гвоздь с магнитом, к которому он притянется

kladraz.ru

Задание 16

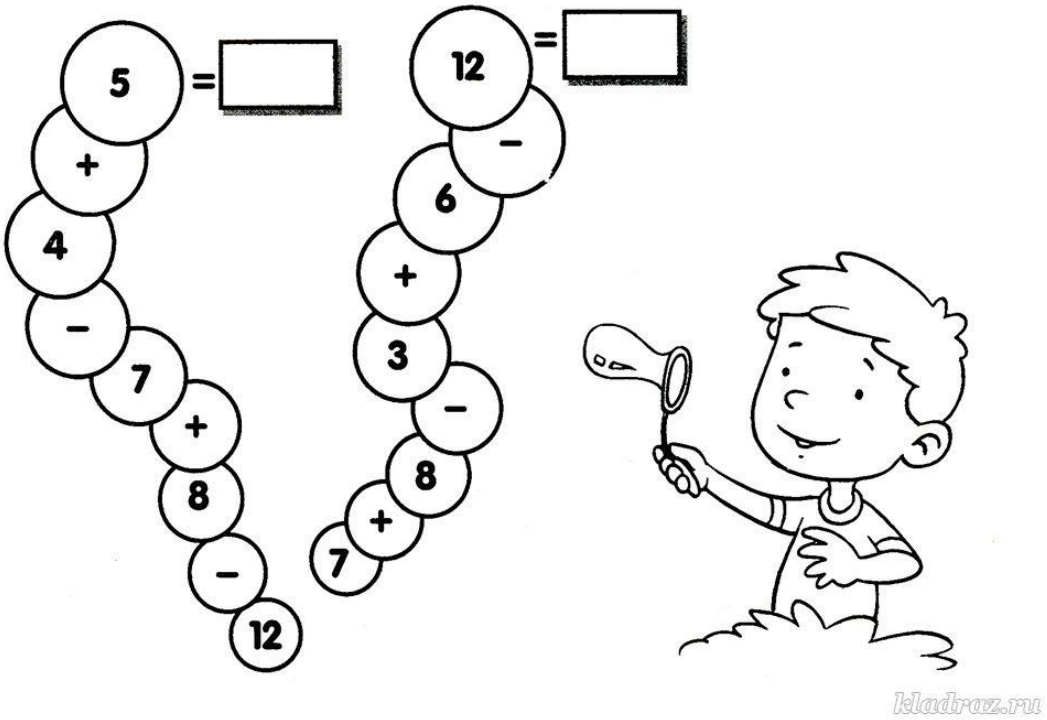

Мыльные пузыри

Реши примеры и напиши ответы. Иди снизу вверх

Задание 17

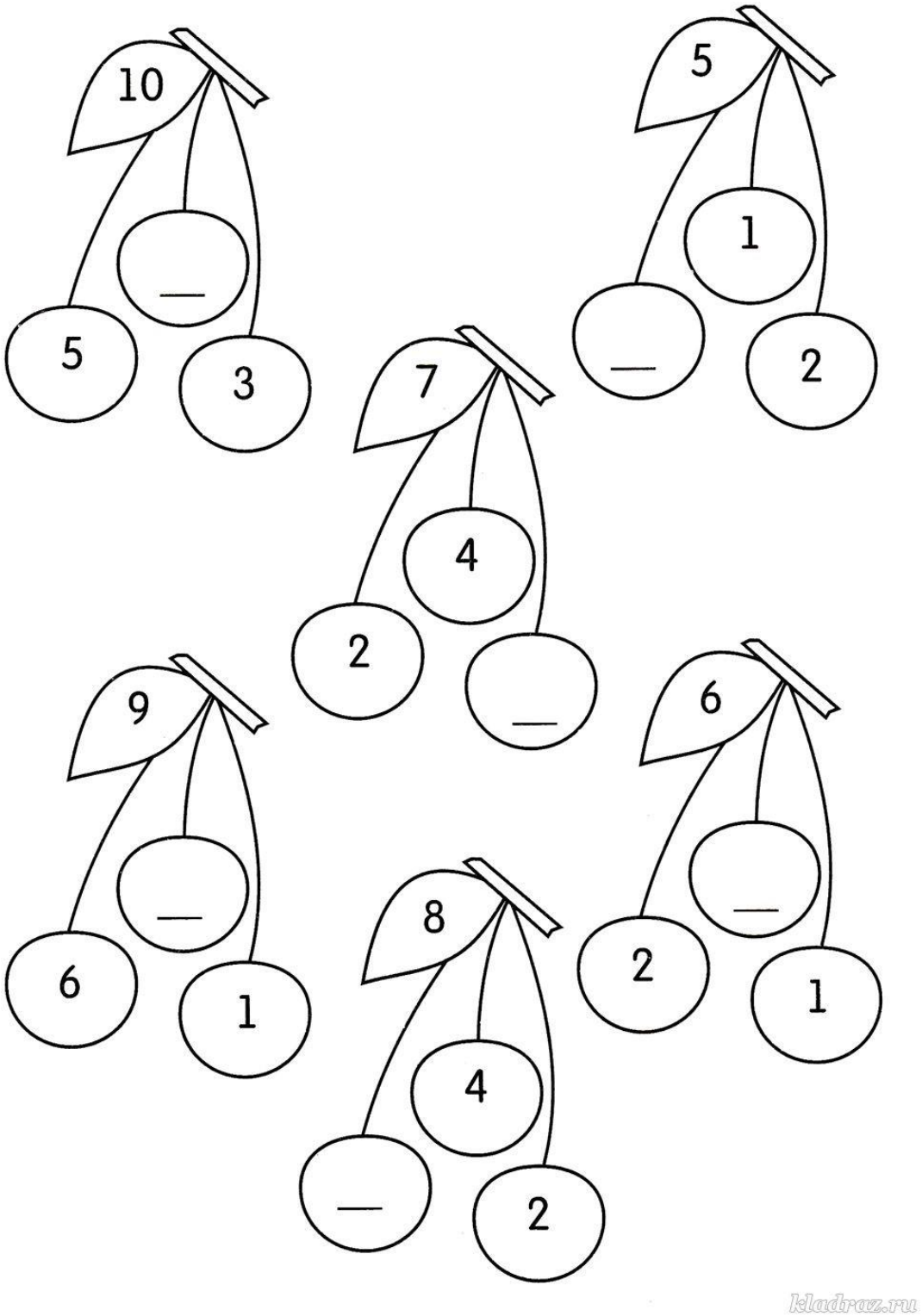

Вишнёвая считалочка

На каждой тройке вишенок напиши цифры так, чтобы получилась сумма, указанная на листочке

Задание 18

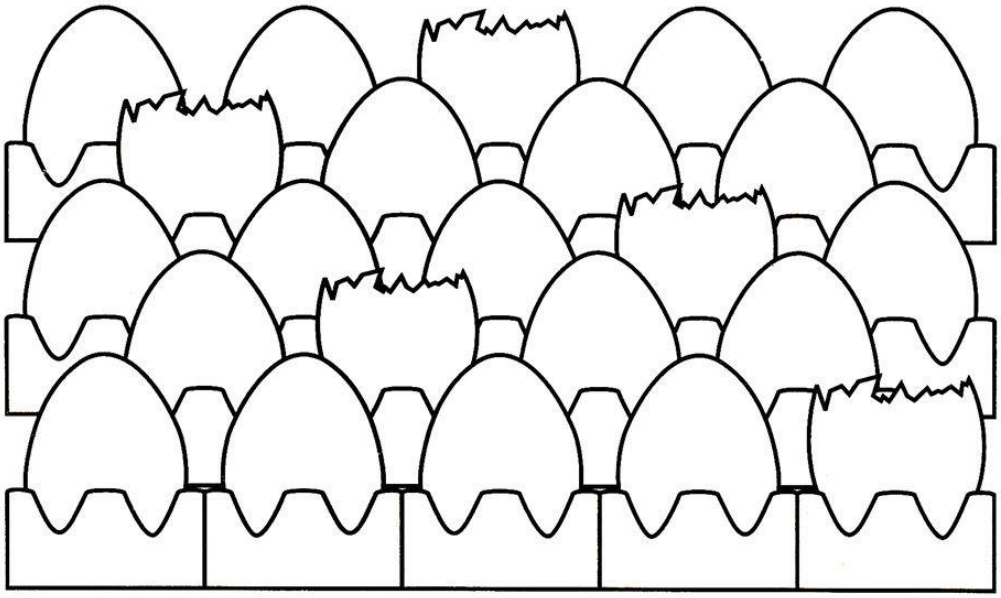

Считалочка

Посмотри на картинку и напиши, сколько яиц разбилось

23 – = 18

kladraz.ru

Задание 19

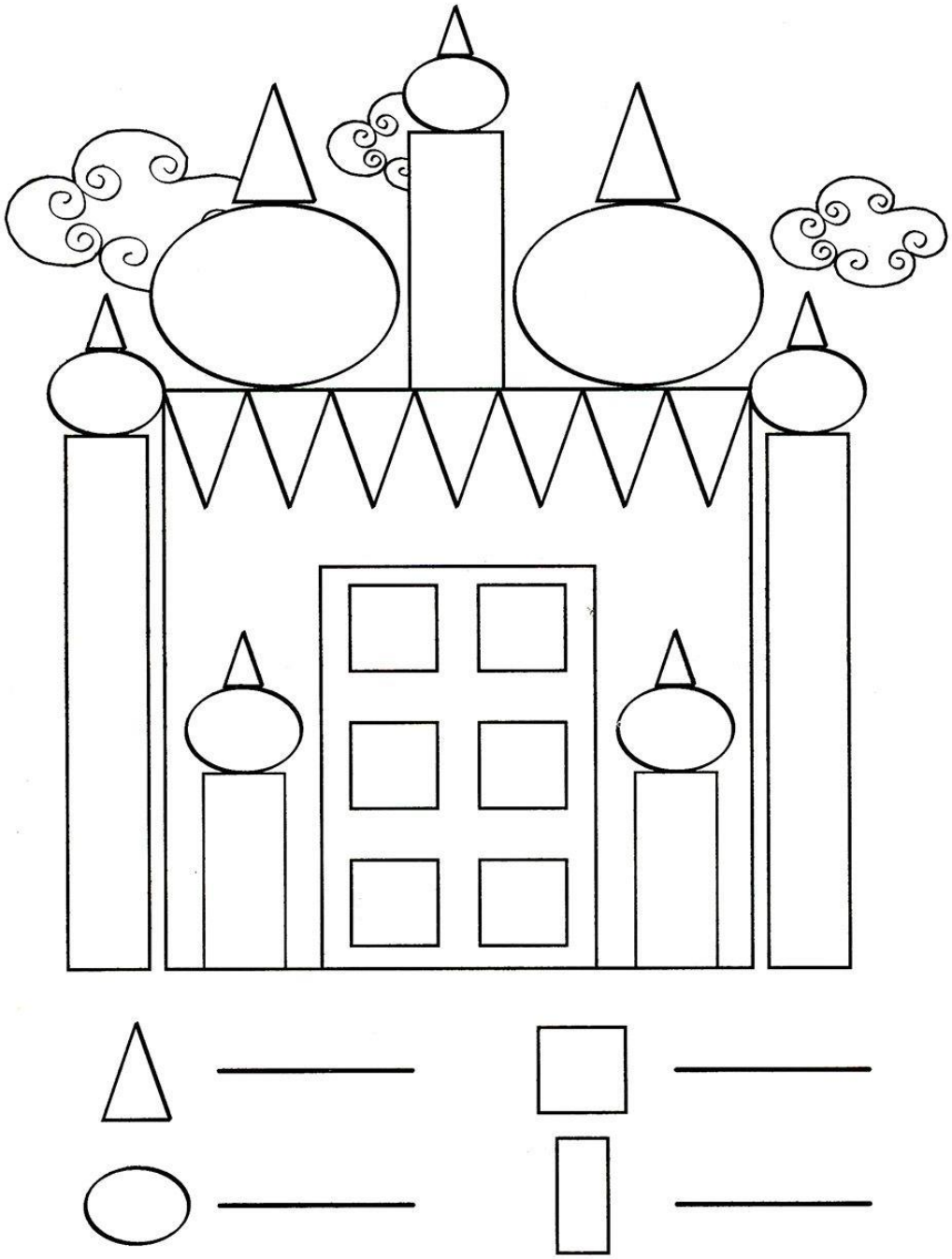

Дворец из фигурок

Сколько здесь фигурок каждой формы? Ответы напиши над чёрточками. Раскрась картинку.

kladraz.ru

Задание 20

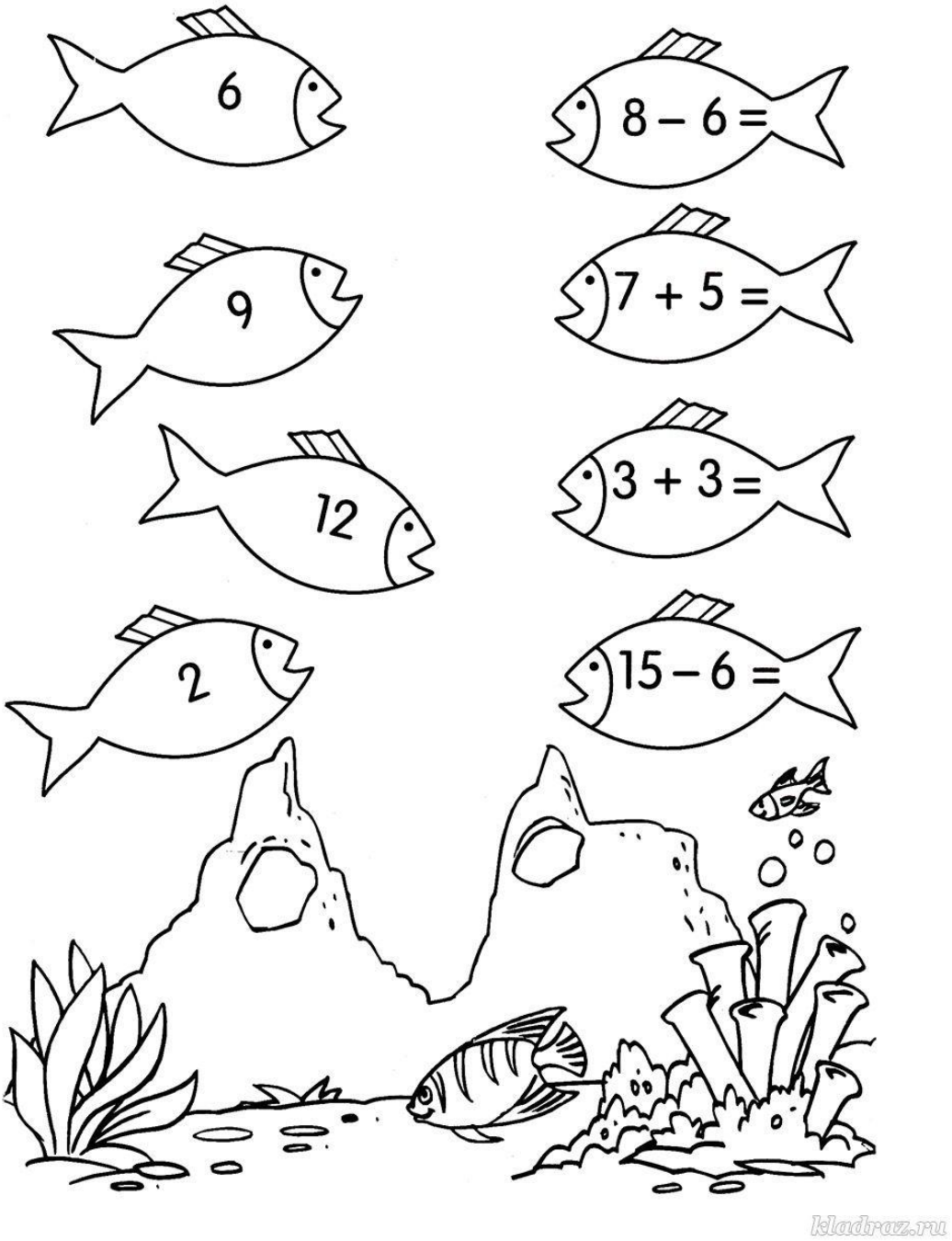

Тропические рыбки

Реши примеры и соедини линиями рыбок

Задание 21

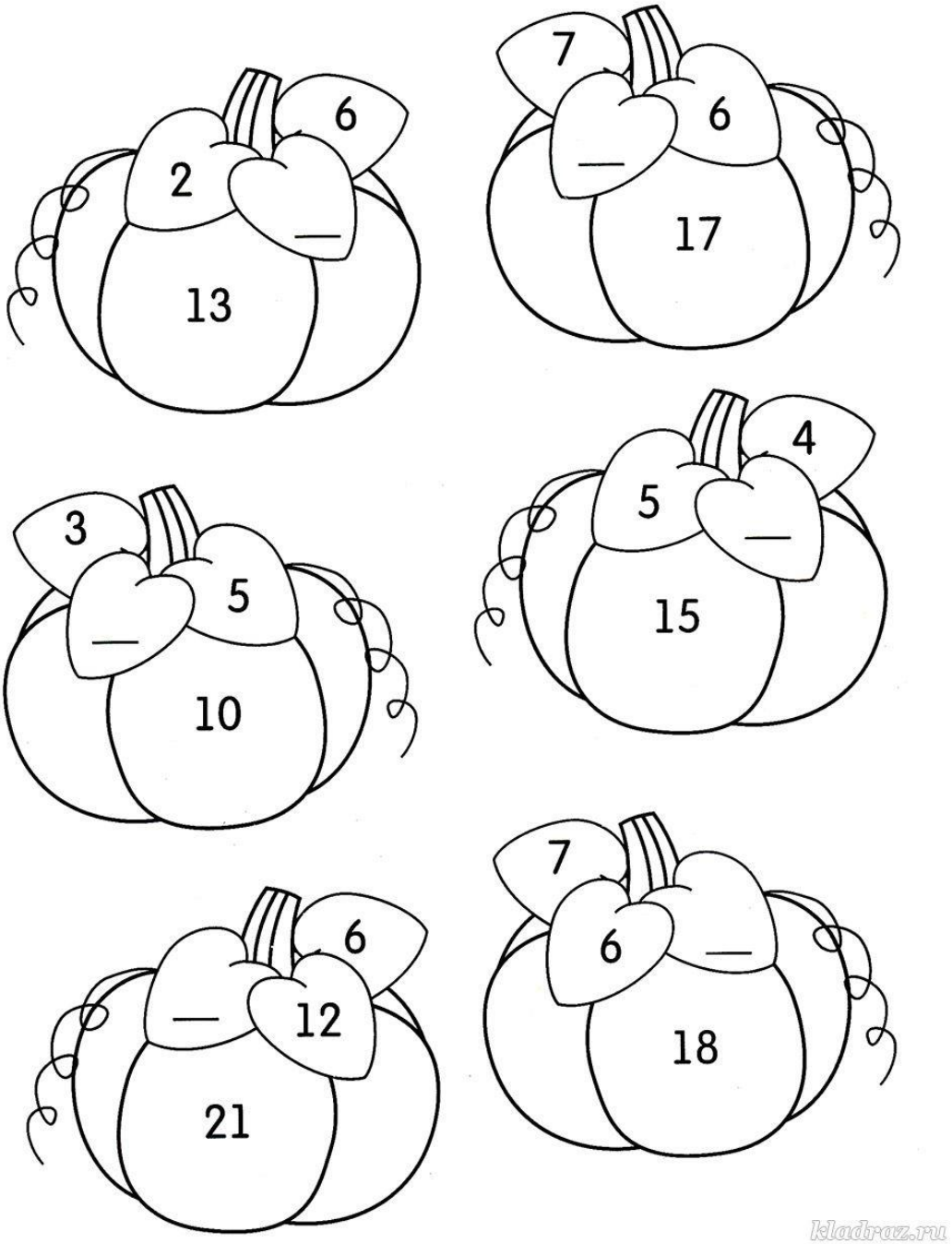

Считалочка

Напиши на листочках цифры так, чтобы получилась сумма, указанная на тыкве

Задание 22

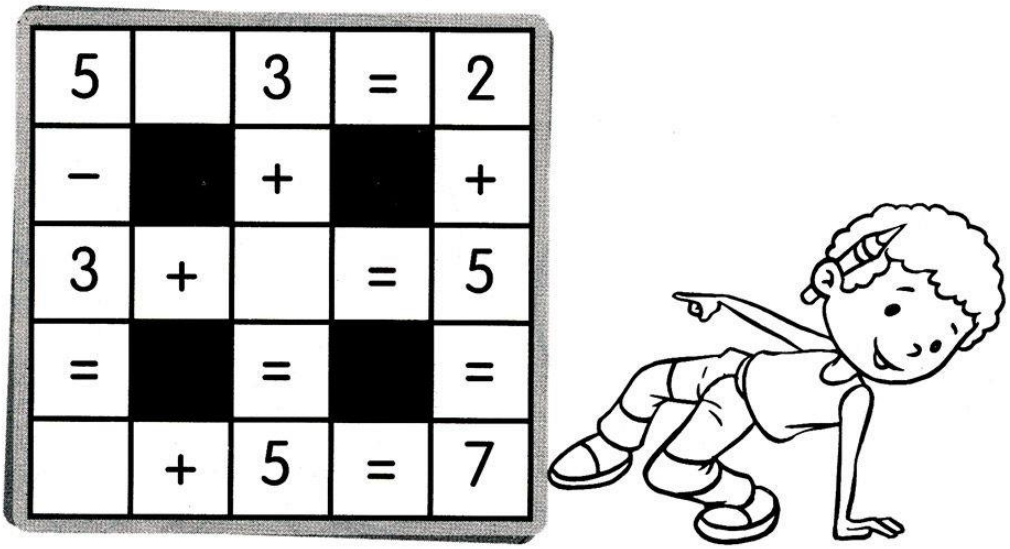

Волшебный квадрат

Впиши пропущенные цифры и математические знаки

5		3	=	2
−		+		+
3	+		=	5
=		=		=
	+	5	=	7

kladraz.ru

Задание 23

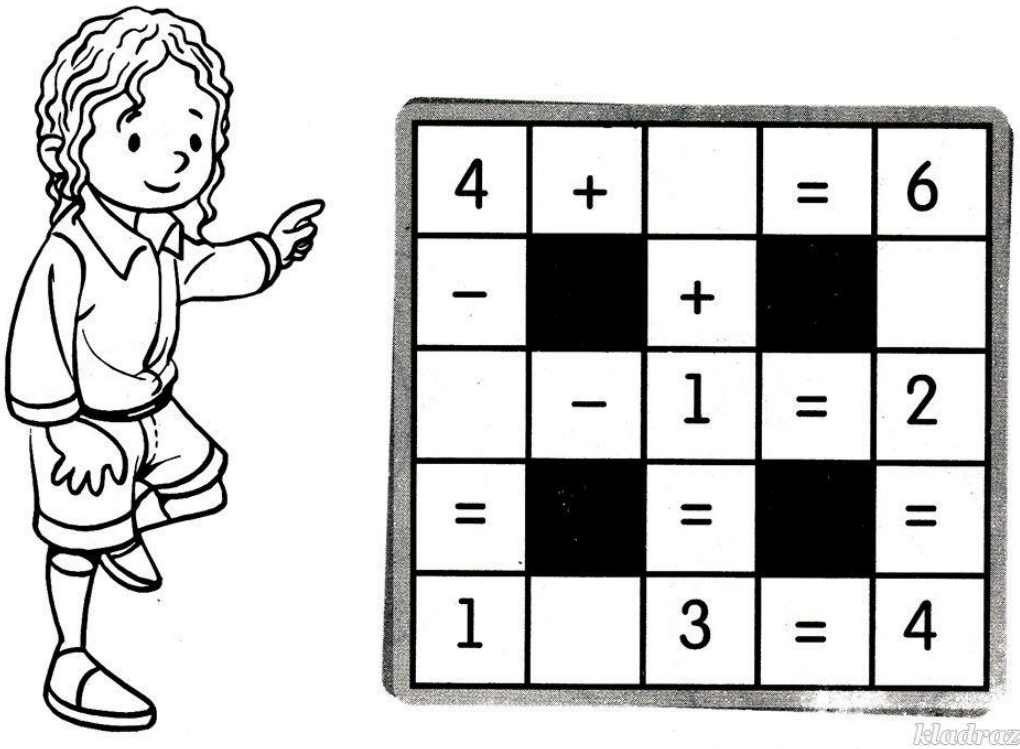

Волшебный квадрат

Впиши пропущенные цифры и математические знаки

4	+		=	6
−		+		
	−	1	=	2
=		=		=
1		3	=	4

kladraz.ru

Задание 24

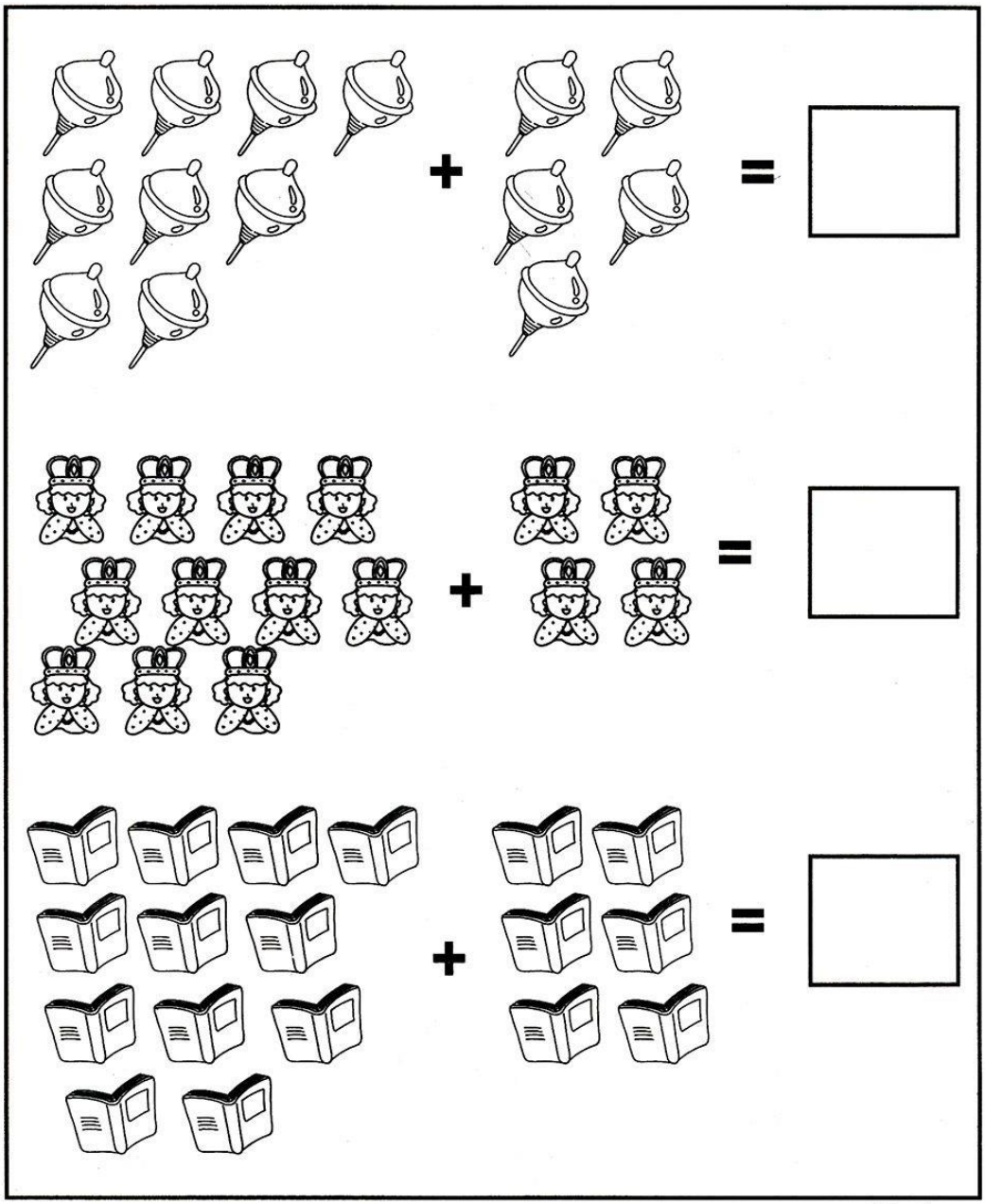

Весёлый счёт

Реши примеры

Задание 25

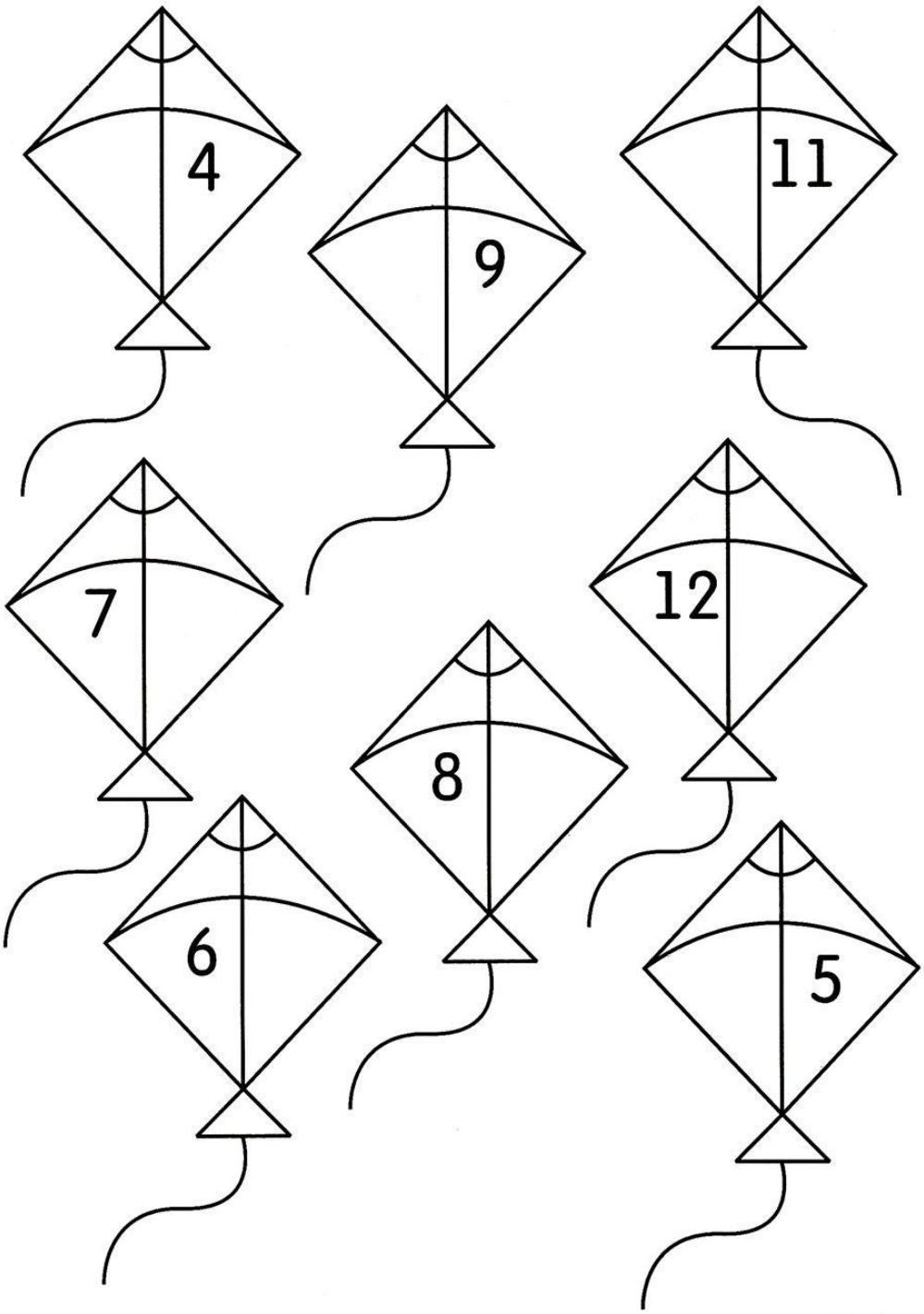

Воздушные змеи

Раскрась змеев с нечётными номерами

kladraz.ru

Задание 26

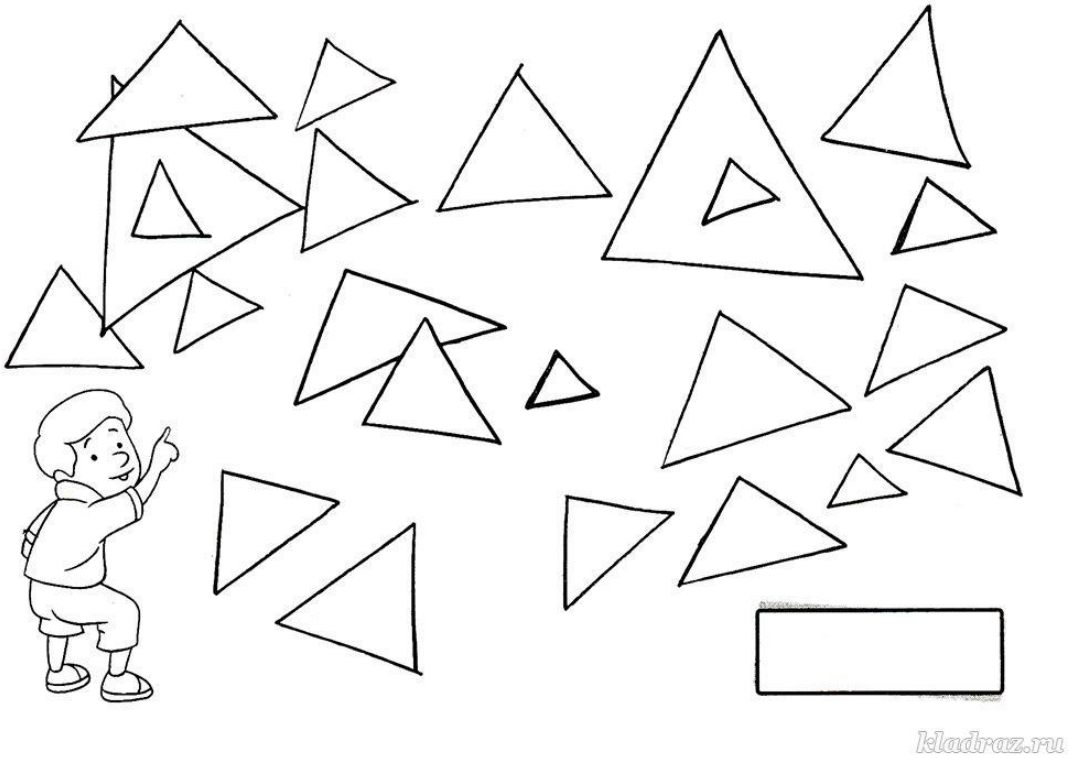

Треугольники

Сколько здесь треугольников? Ответ впиши в окошко.

Задание 27

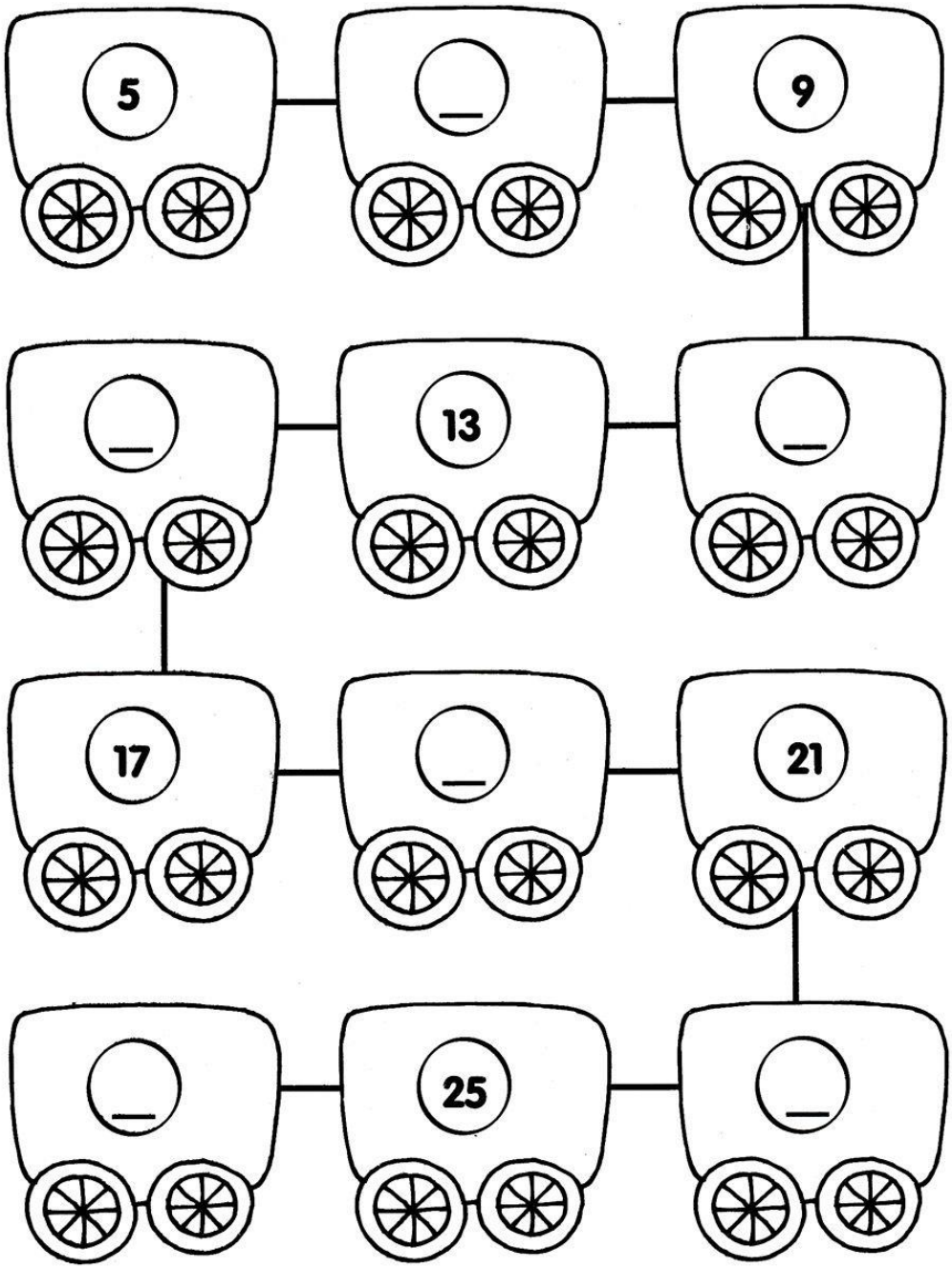

Вагончики

Впиши пропущенные числа

kladraz.ru

Задание 28

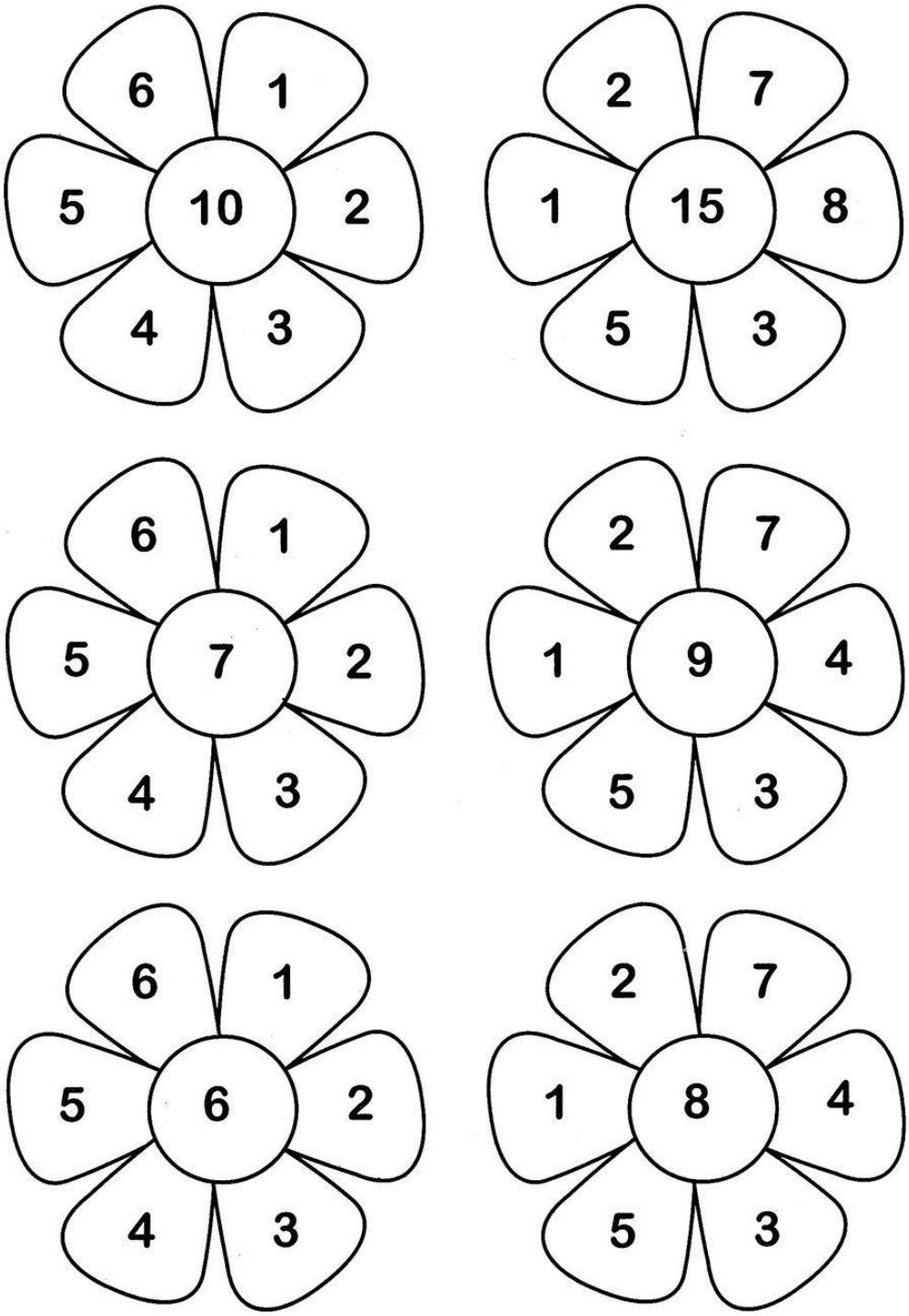

Ромашки

У каждого цветка раскрась три лепестка так, чтобы сумма цифр на них была равна числу в серединке

kladraz.ru

Задание 29

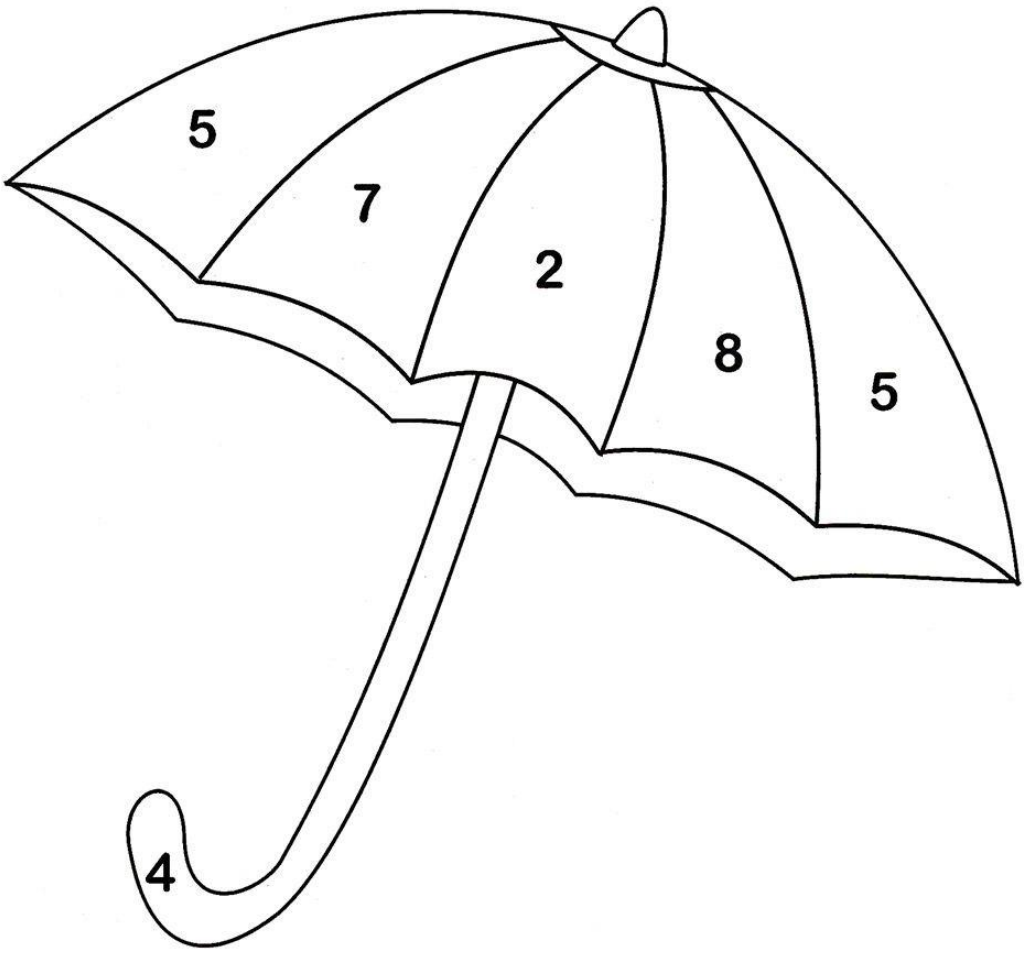

Раскраска с подсказкой

Реши примеры и раскрась зонтик

Красный: 10 – 5 = ☐

Жёлтый: 3 + 4 = ☐

Синий: 8 – 6 = ☐

Оранжевый: 5 + 3 = ☐

Коричневый: 10 – 6 = ☐

kladraz.ru