Развитие мышления у детей дошкольного возраста

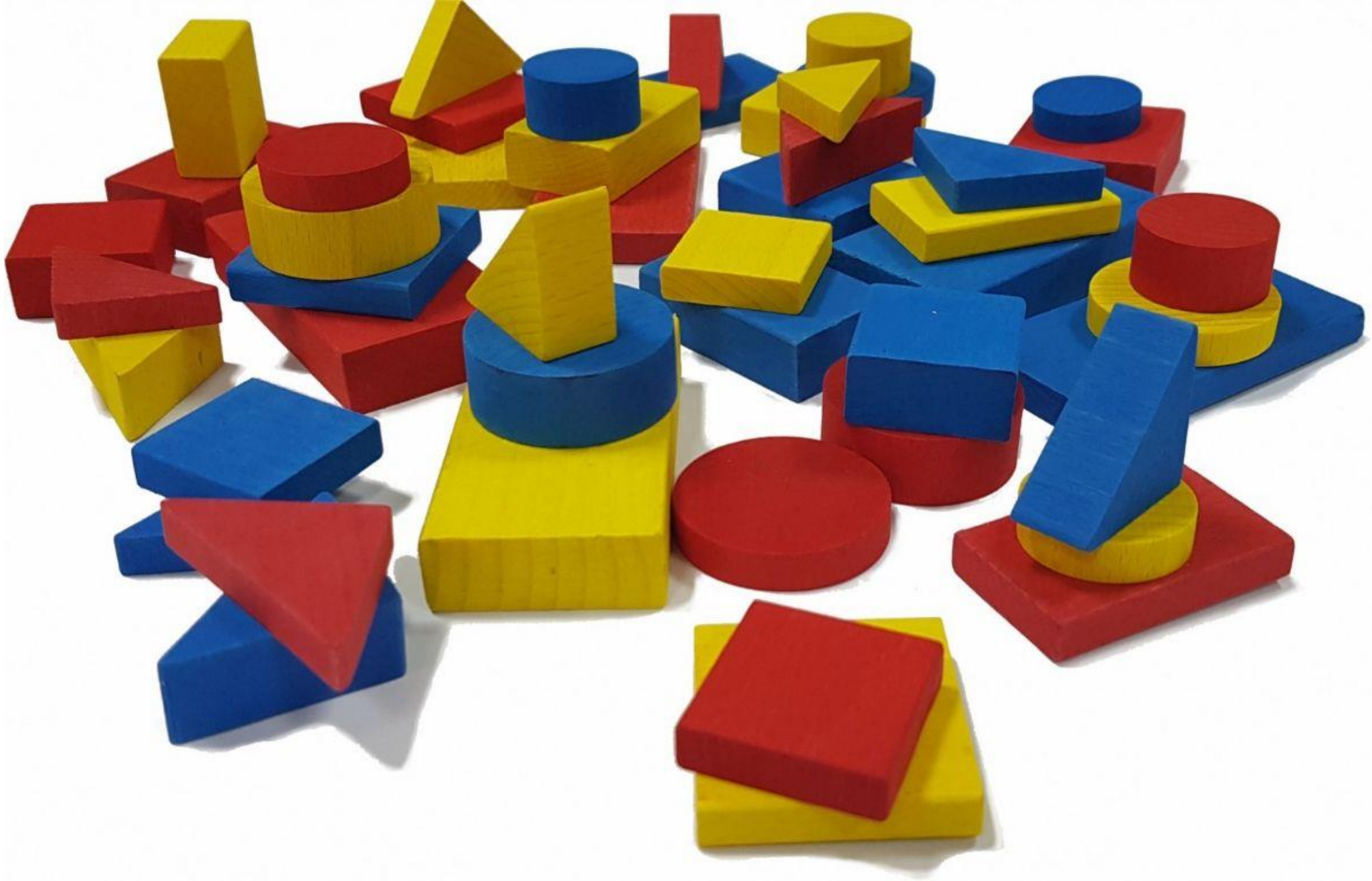

4 группы постепенно усложняющихся игр и упражнений с логическими блоками:

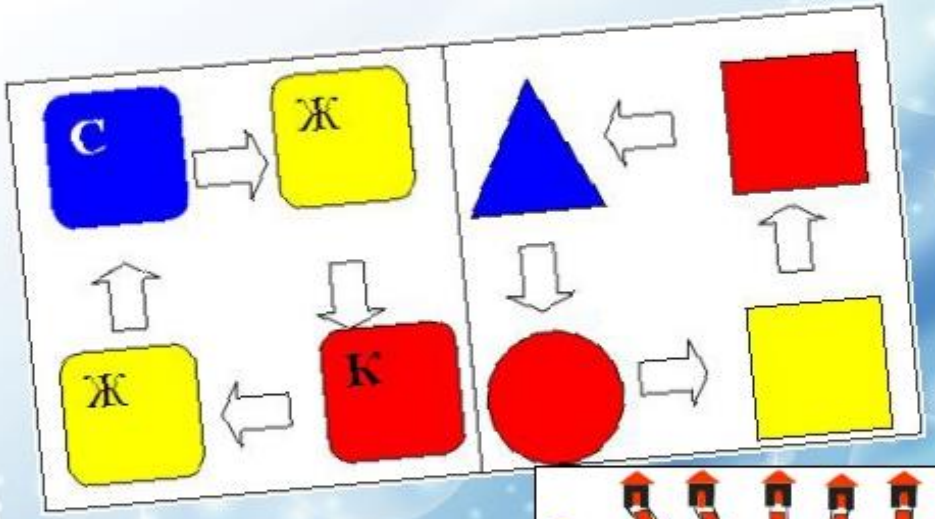

- для развития умений выявлять и абстрагировать свойства

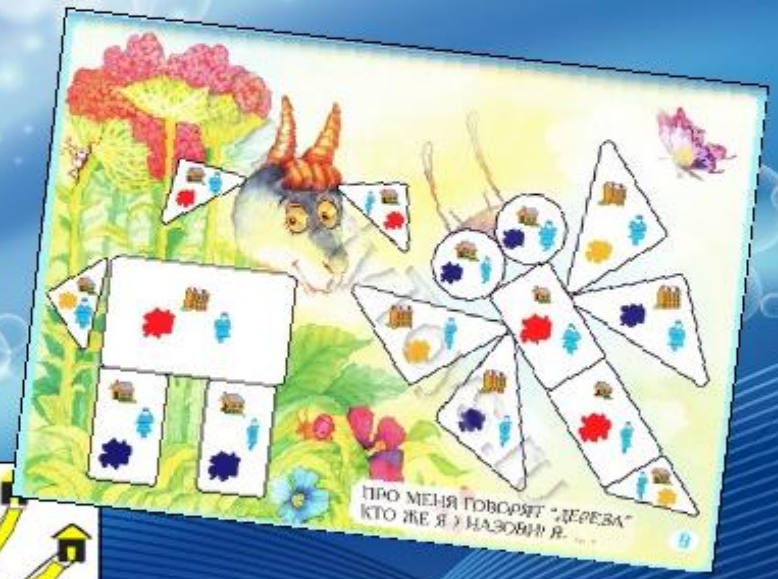

- для развития умений сравнивать предметы по их свойствам;

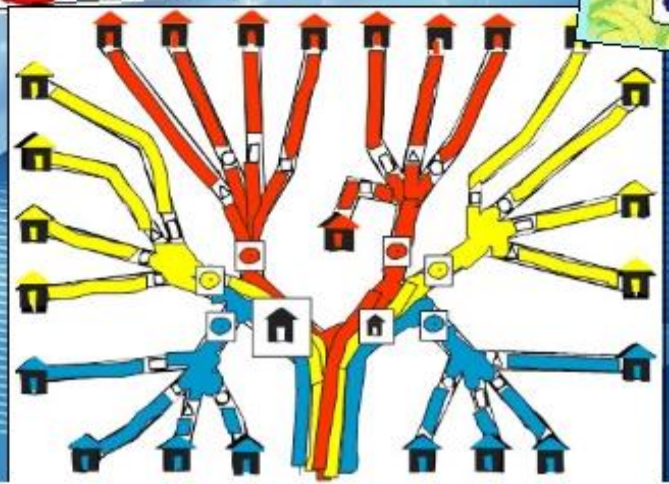

- для развития действий классификации и обобщения;

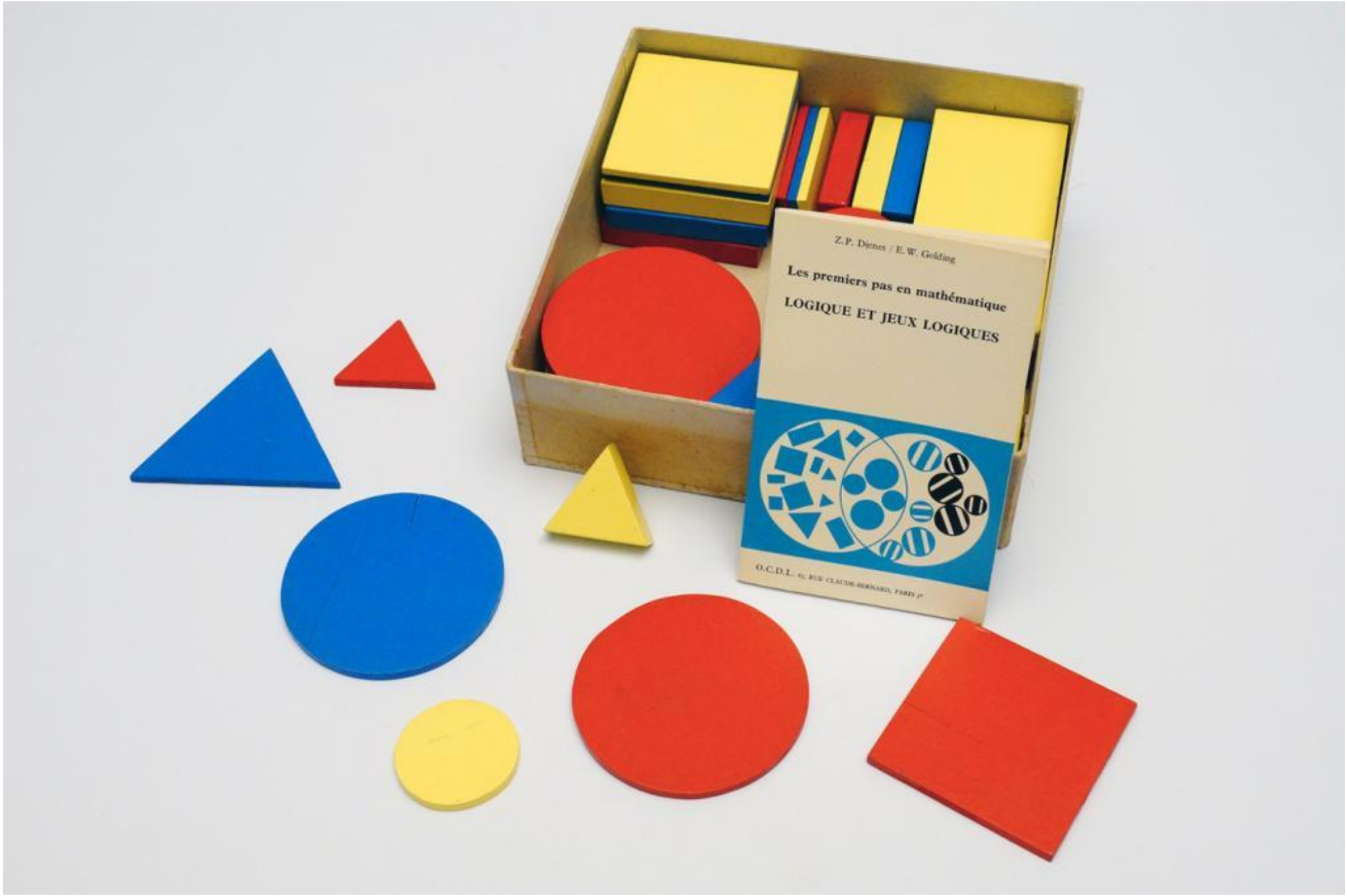

- для развития способности к логическим действиям и операциям.

Z. P. Dienes / E. W. Golding
Les premiers pas en mathématique
LOGIQUE ET JEUX LOGIQUES
O.C.D.L. 65, RUE CLAUDE-BERNARD, PARIS 5e

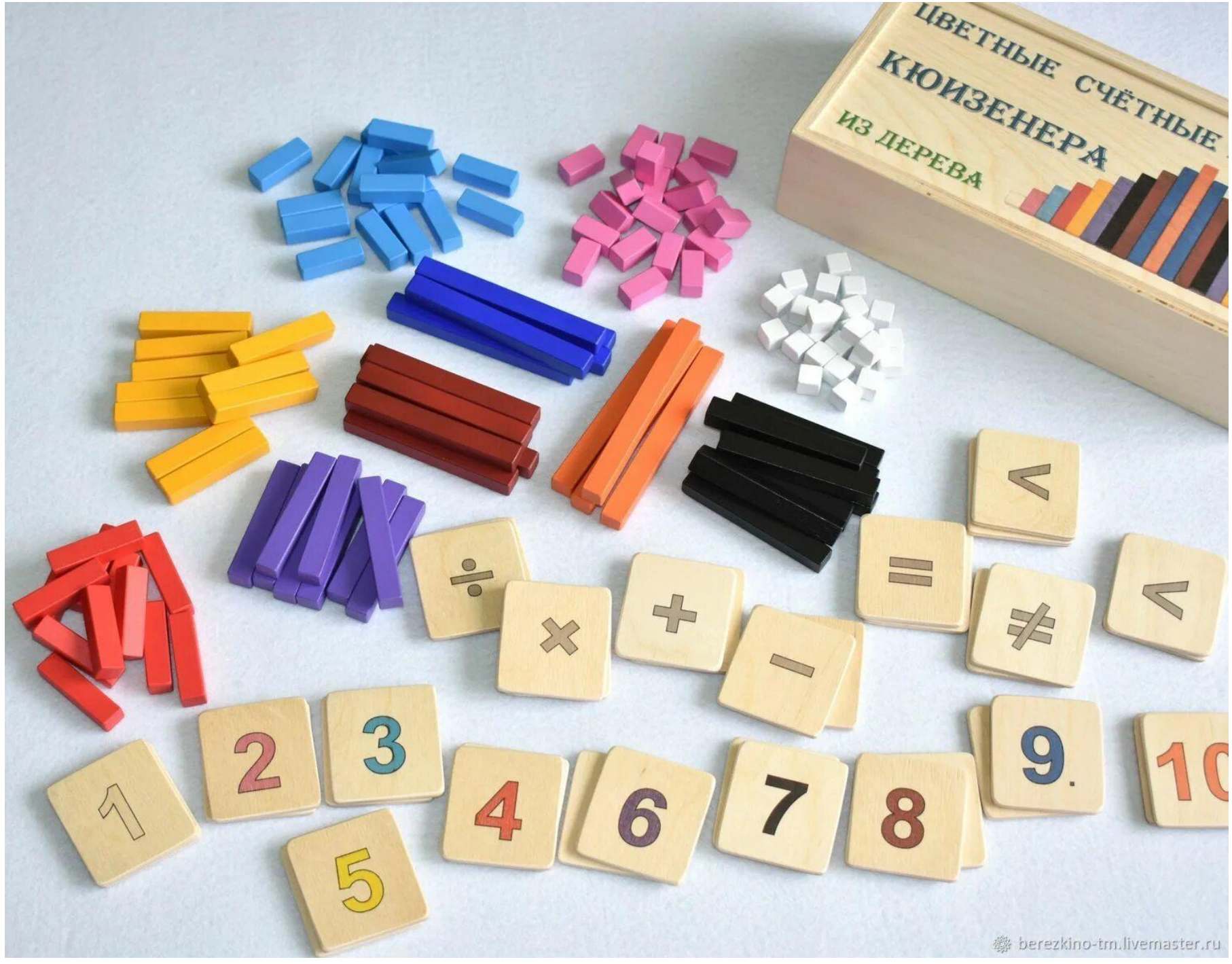
ЦВЕТНЫЕ СЧЁТНЫЕ
КЮИЗЕНЕРА
ИЗ ДЕРЕВА
berezkino-tm.livemaster.ru

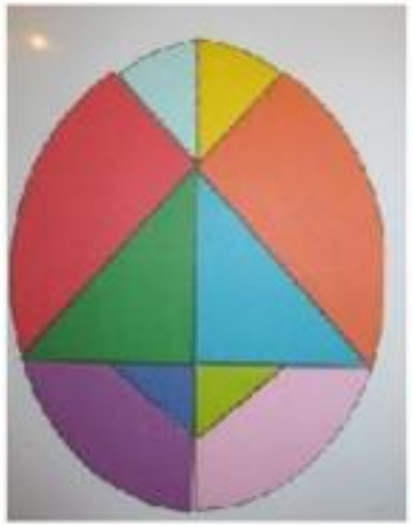

«Колумбово яйцо»

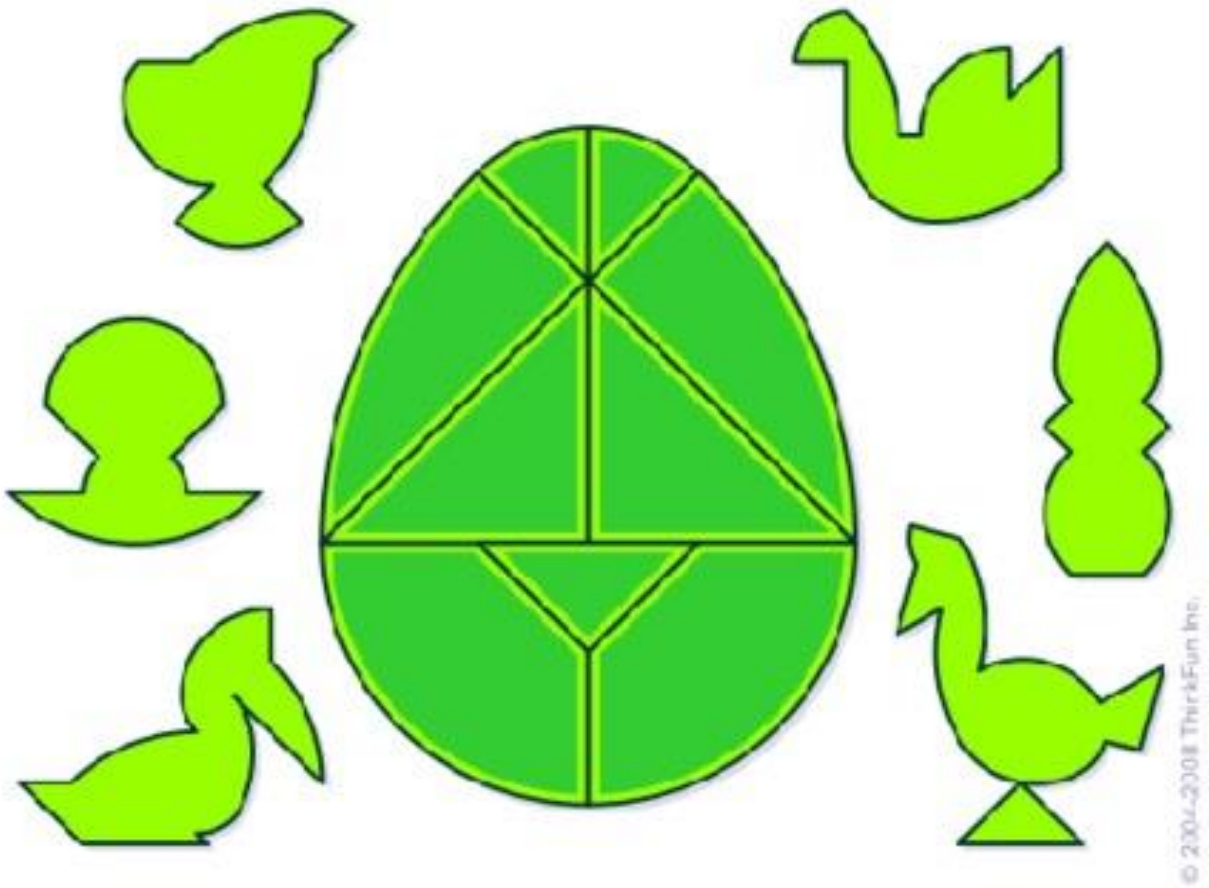

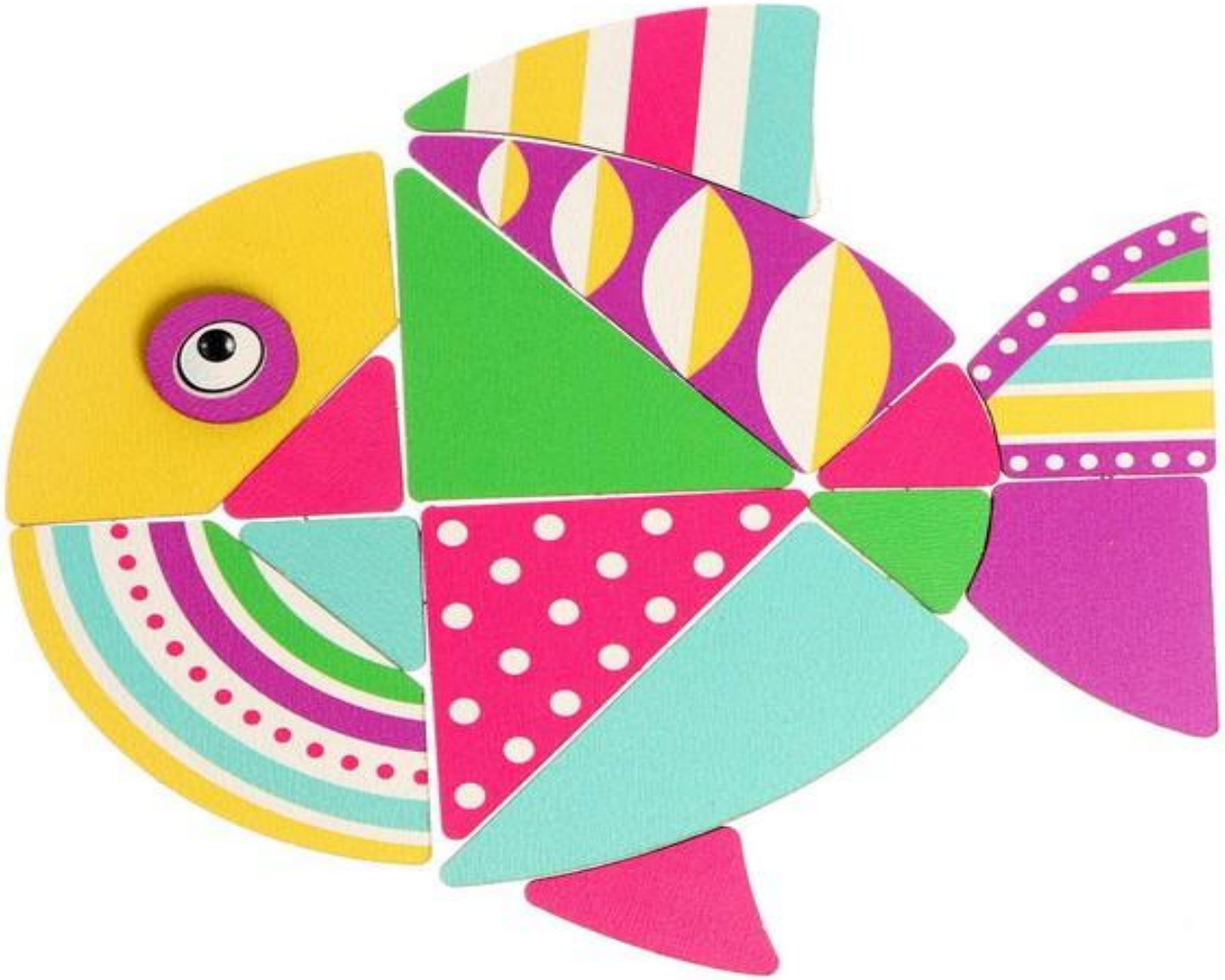

Расставь по порядку картинки в каждом ряду. Обозначь последовательность цифрами.

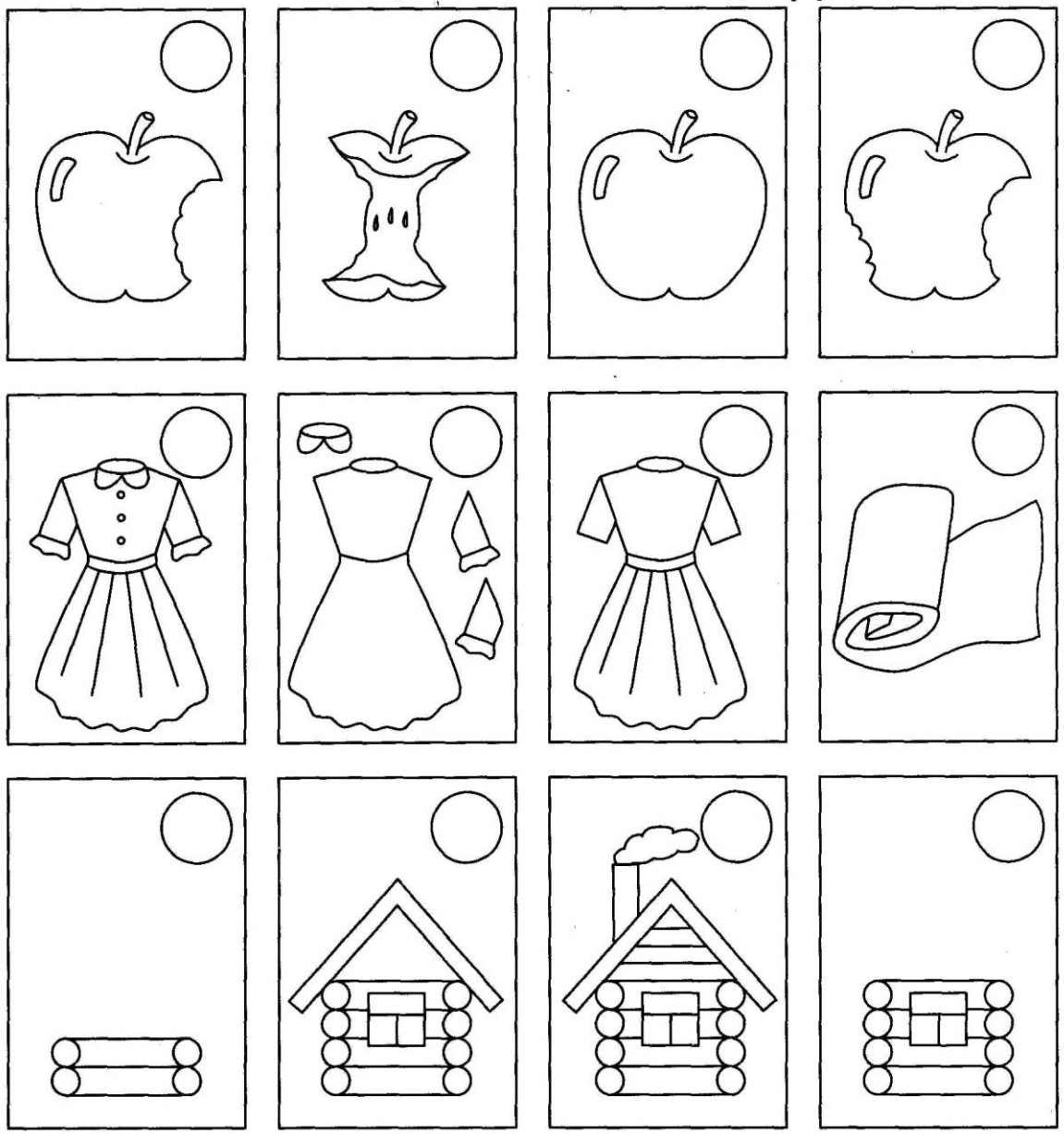

Нарисуй треугольники в пустых клеточках точно так же.

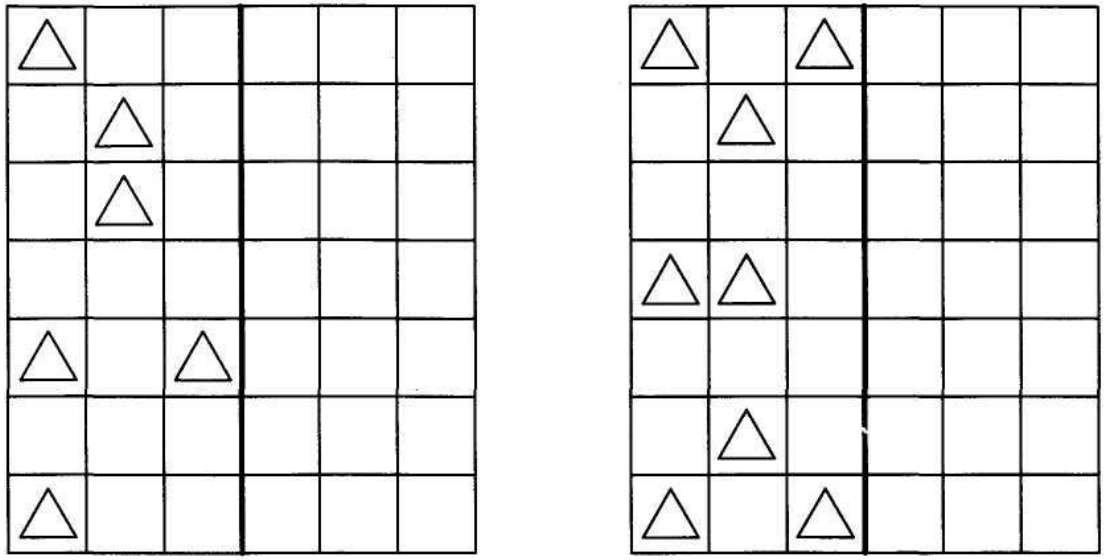

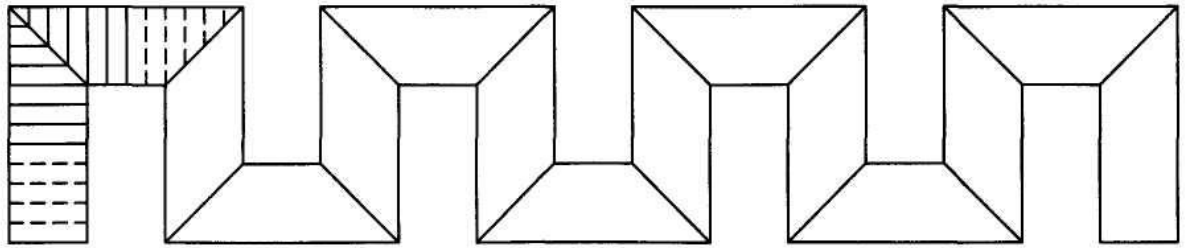

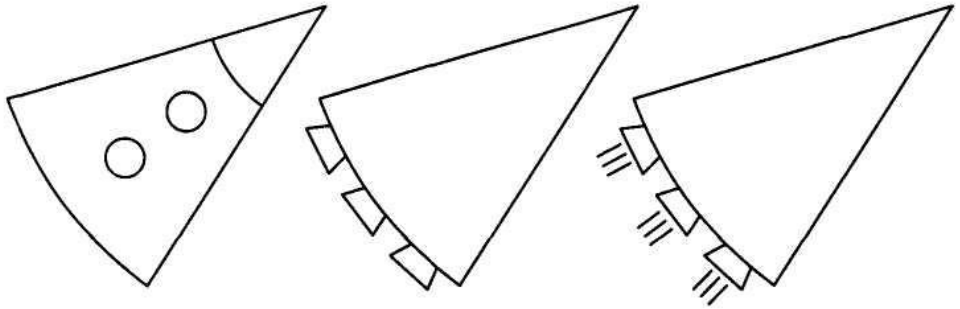

Зачеркни все буквы “Д”, а цифры “5” обведи в кружочек.

А Д И 4 7 У А И 5 2 Л

У К 5 3 Д 5 4 3 1 Д К

2 4 Л 1 А Л 3 У 5 Р Т

5 К П 5 У П 1 Д И С 5

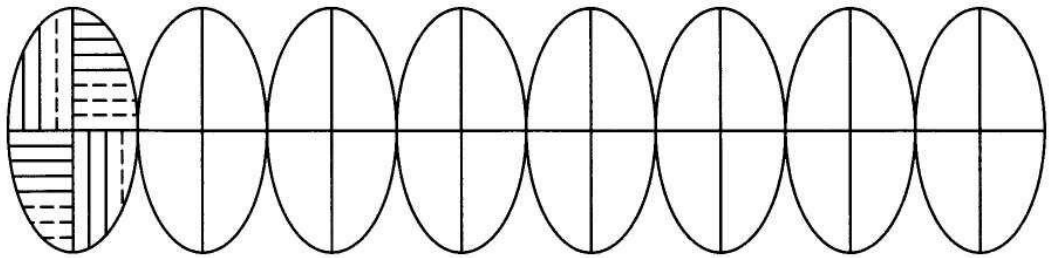

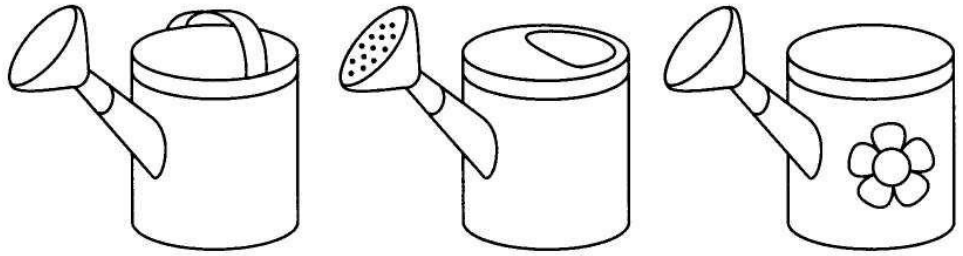

Расставь цифры в фигурах в соответствии с образцом.

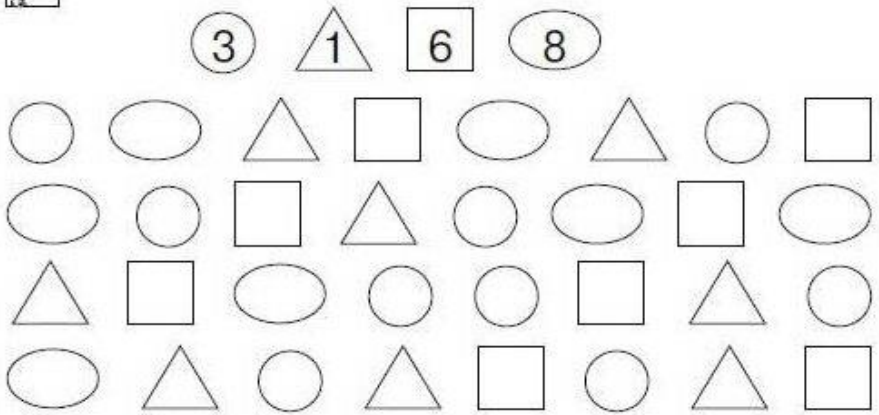

Прочитай имена детей по стрелкам, начиная от точки.

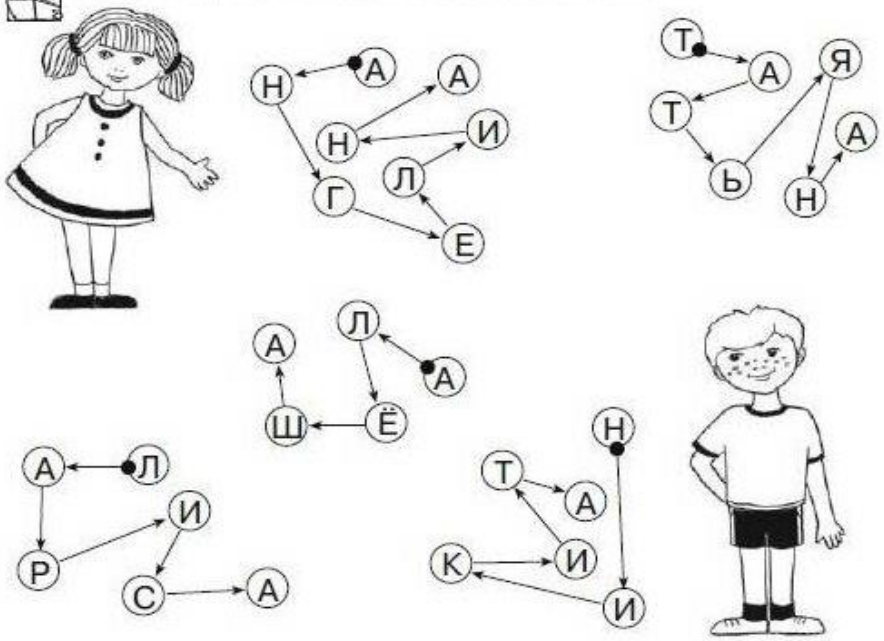

Какие предметы в каждой группе можно назвать одинаково? Найди предметы, которые не подходят к остальным.

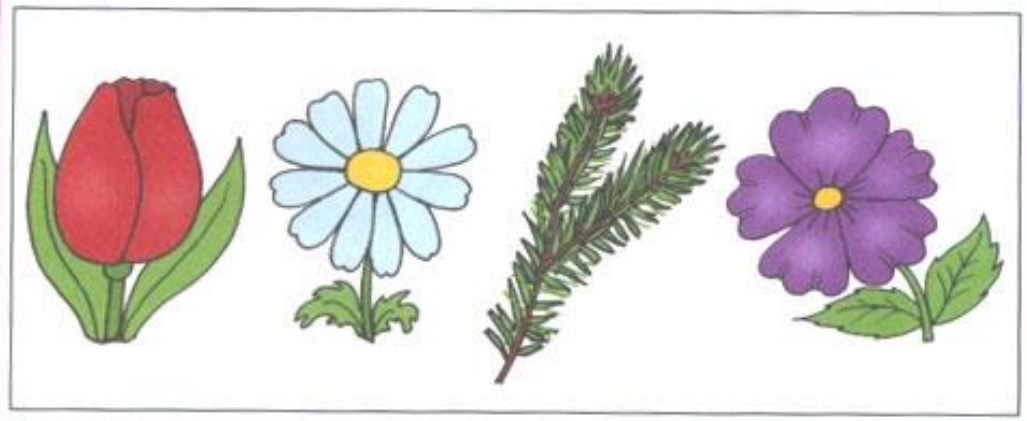

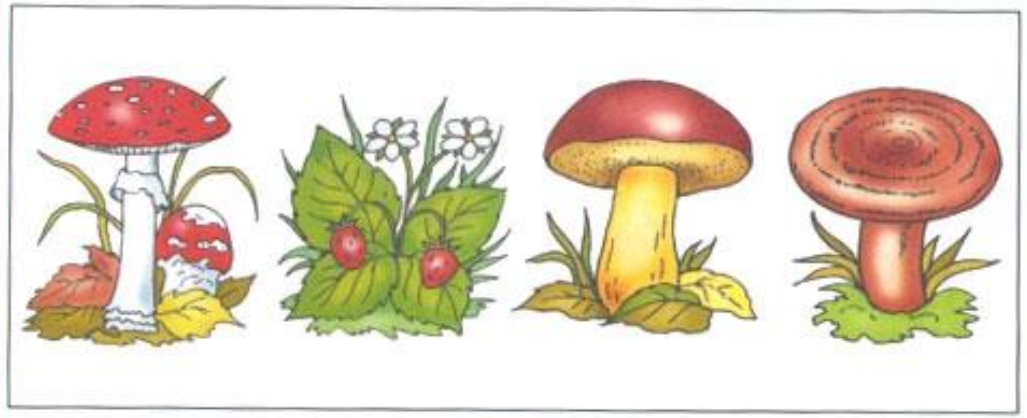

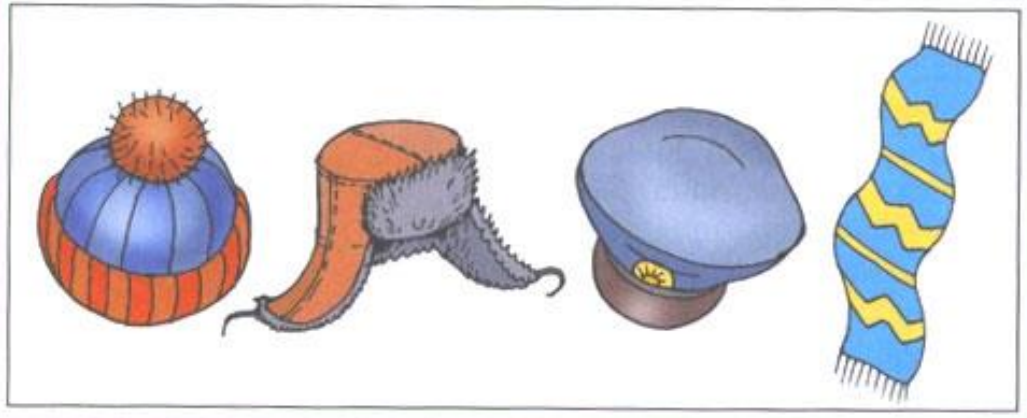

В каждом ряду найди предметы, составленные из одинаковых деталей.

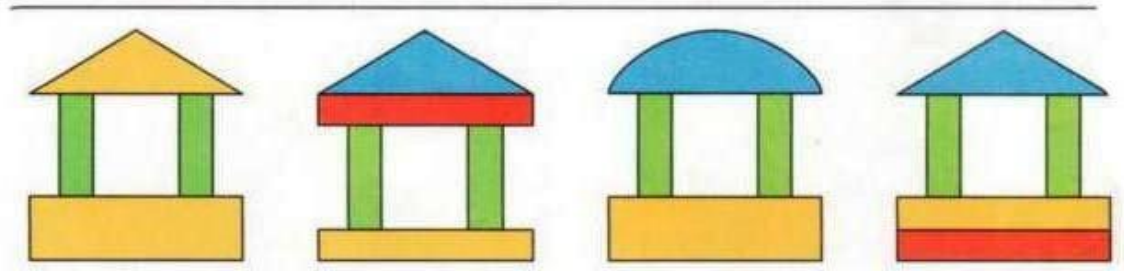

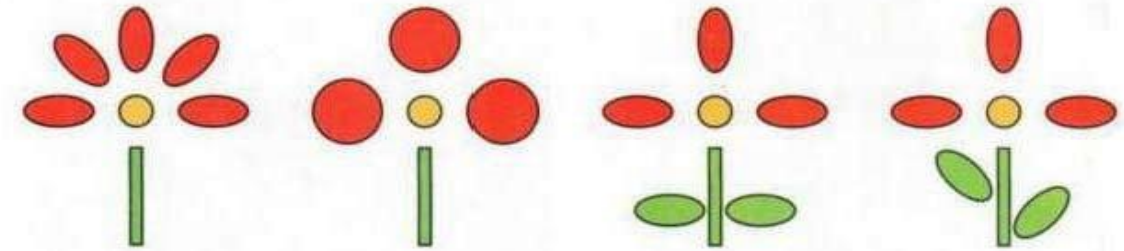

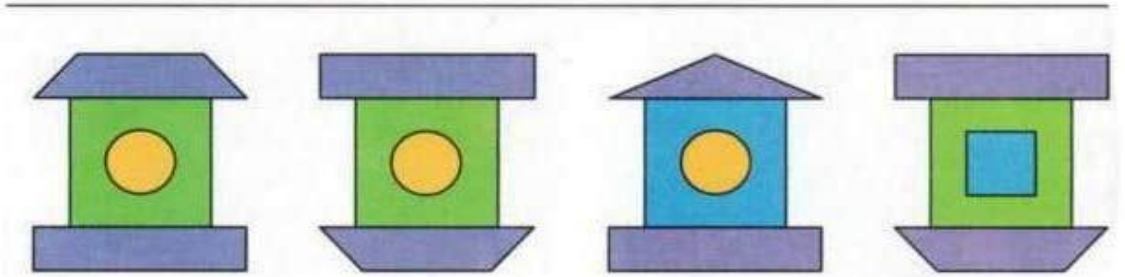

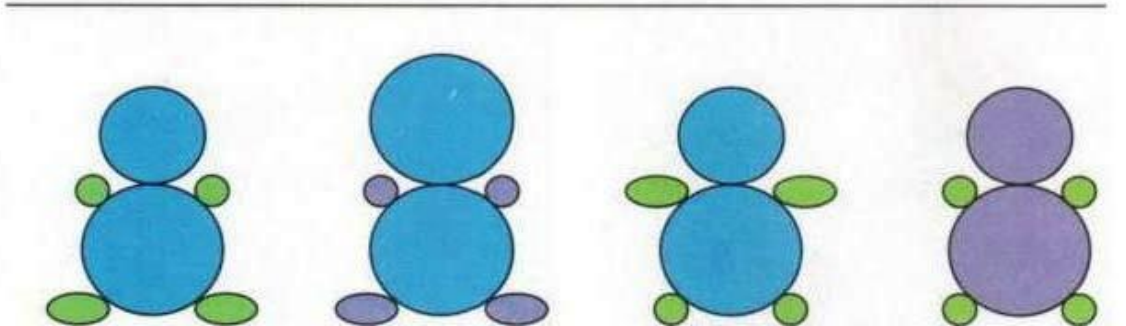

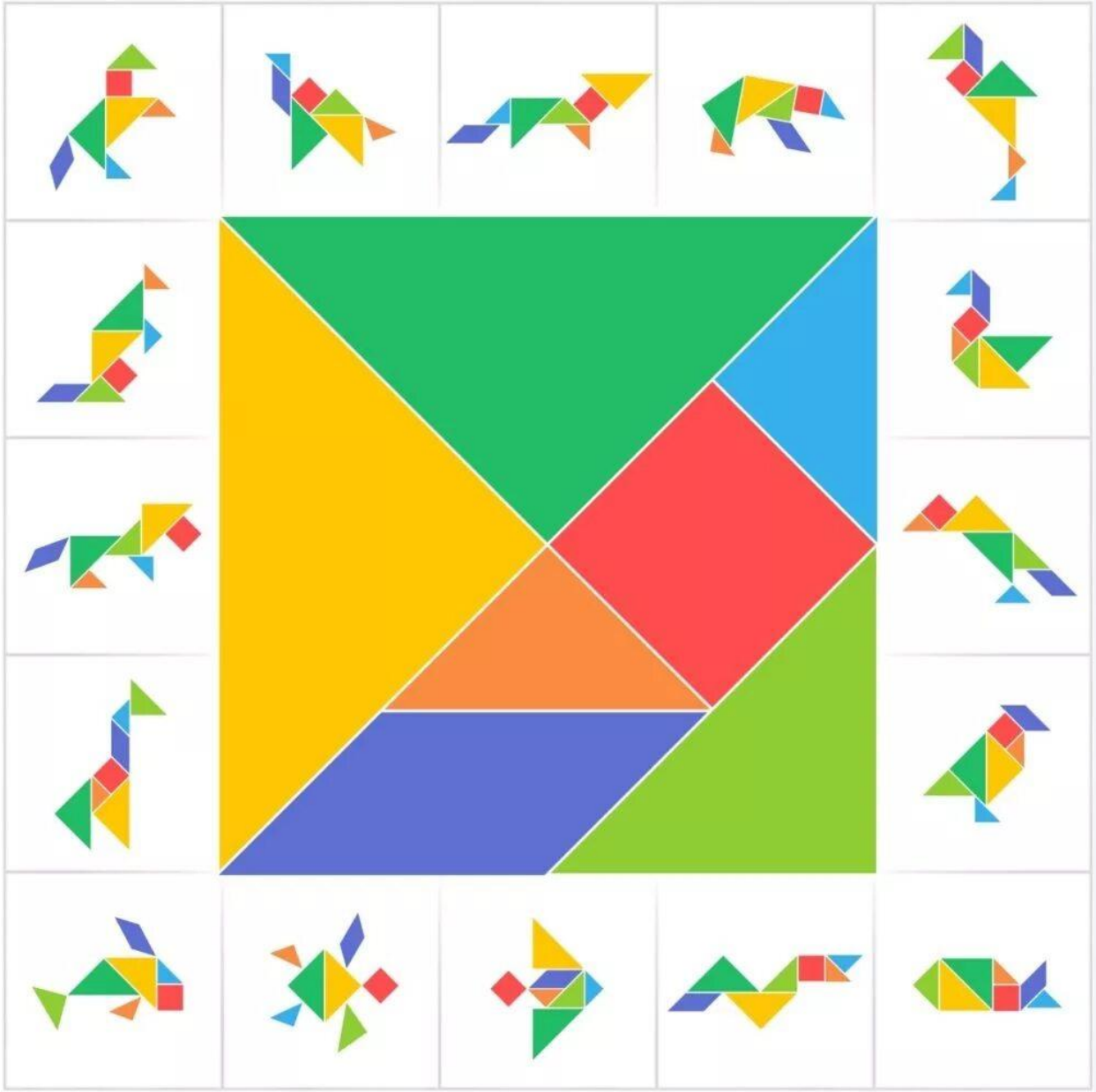

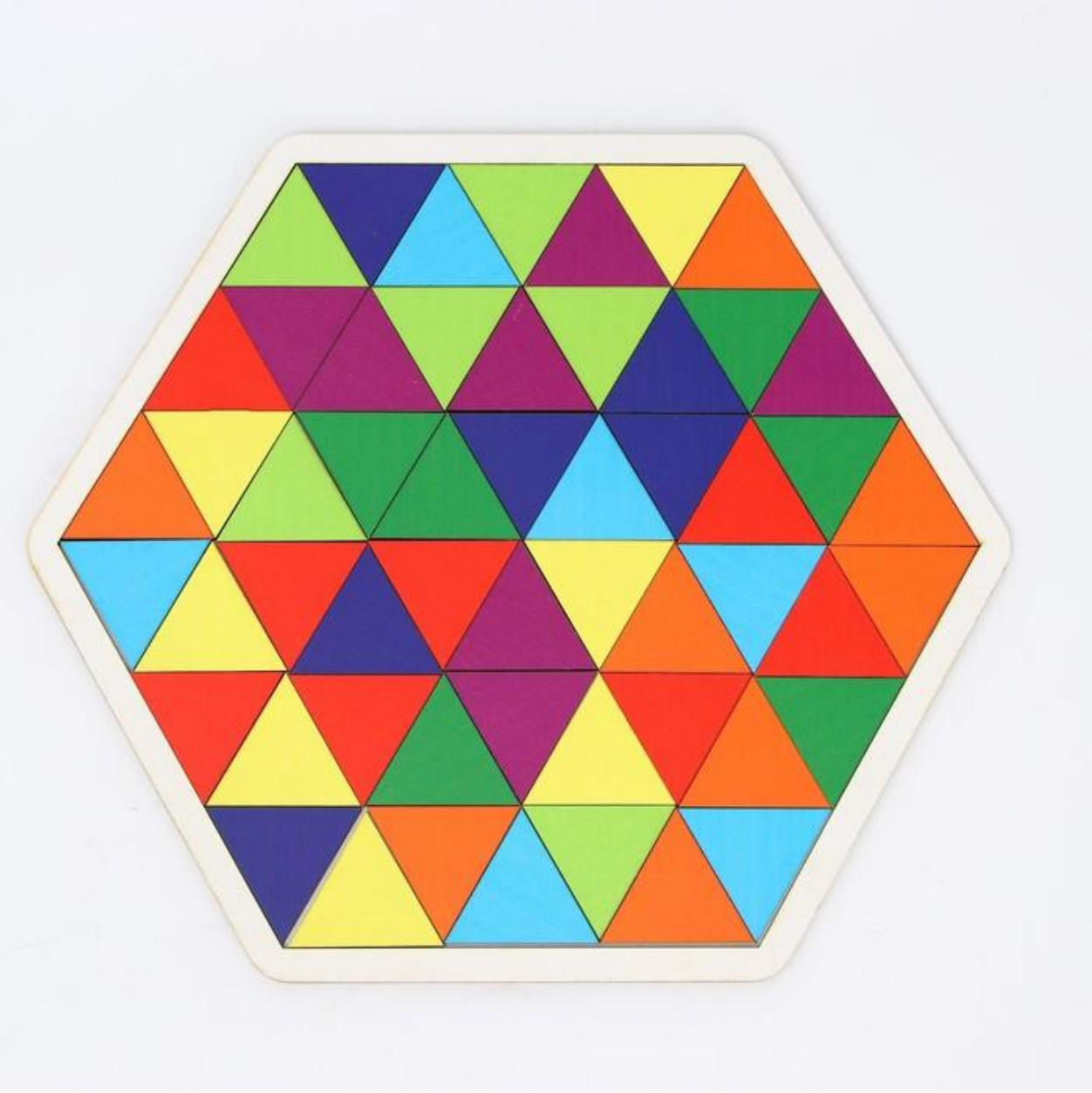

Соедини линиями одинаковые

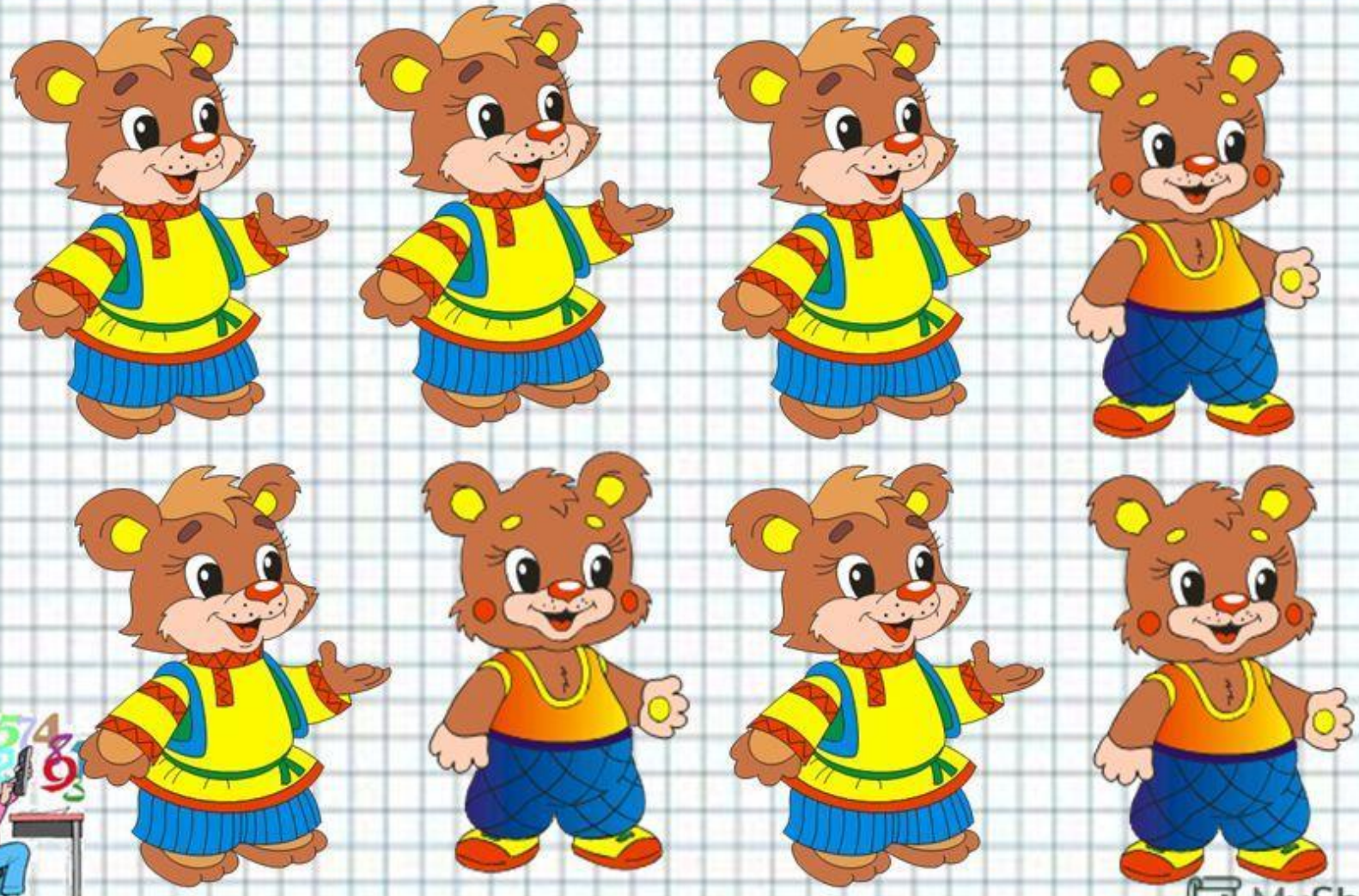

MyShared

Какой фигуры не хватает

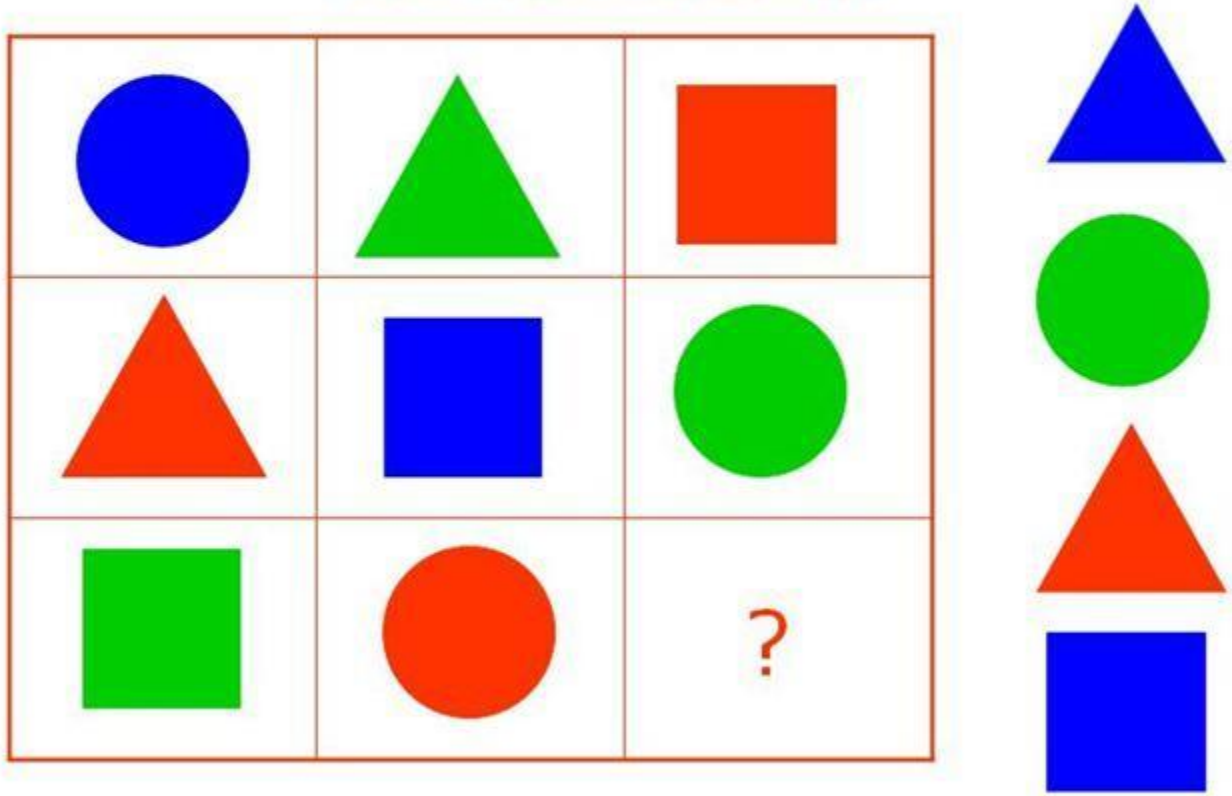

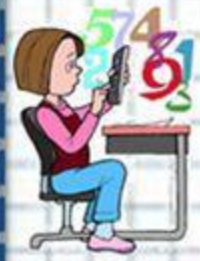

Найди недостающую фигуру

MyShared

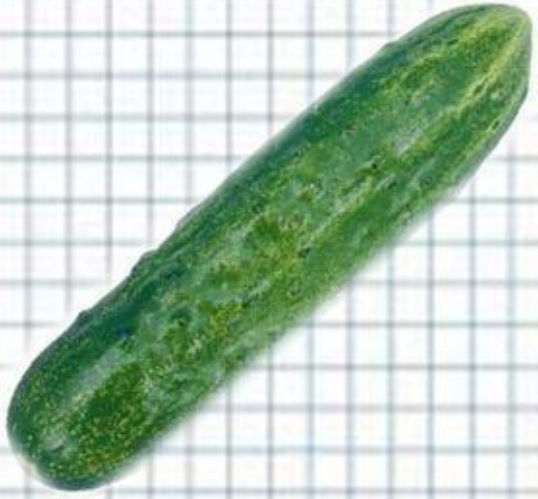

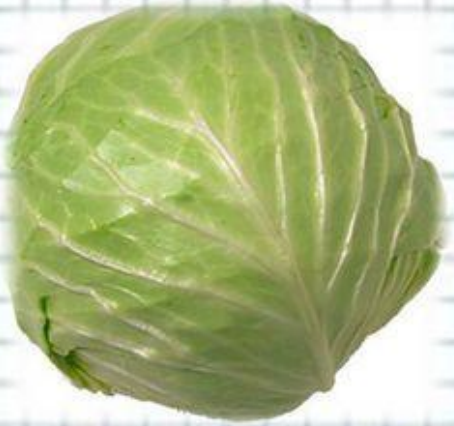

В одной классификации должно быть одно и то же основание:

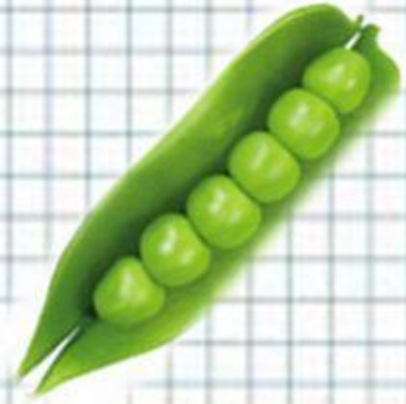

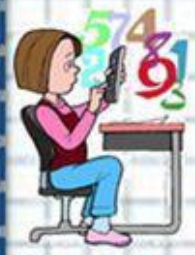

- Это овощи

или

-это предметы зеленого цвета

MyShared

Найди в каждом ряду предмет, который не подходит к остальным

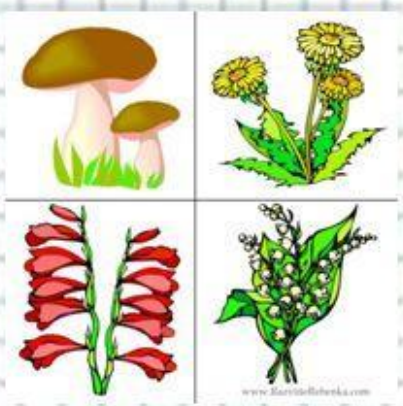

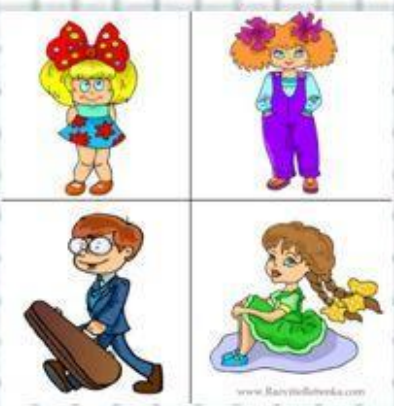

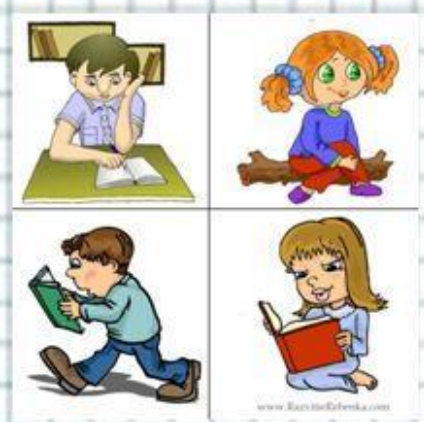

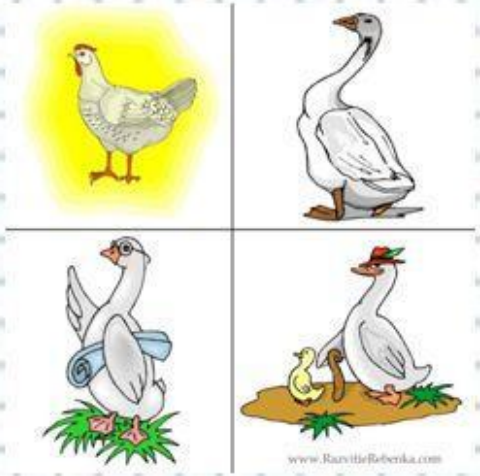

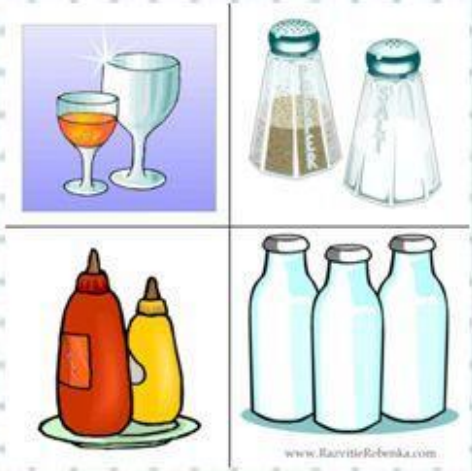

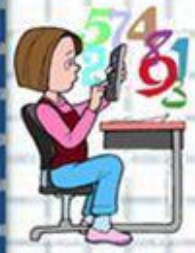

MyShared

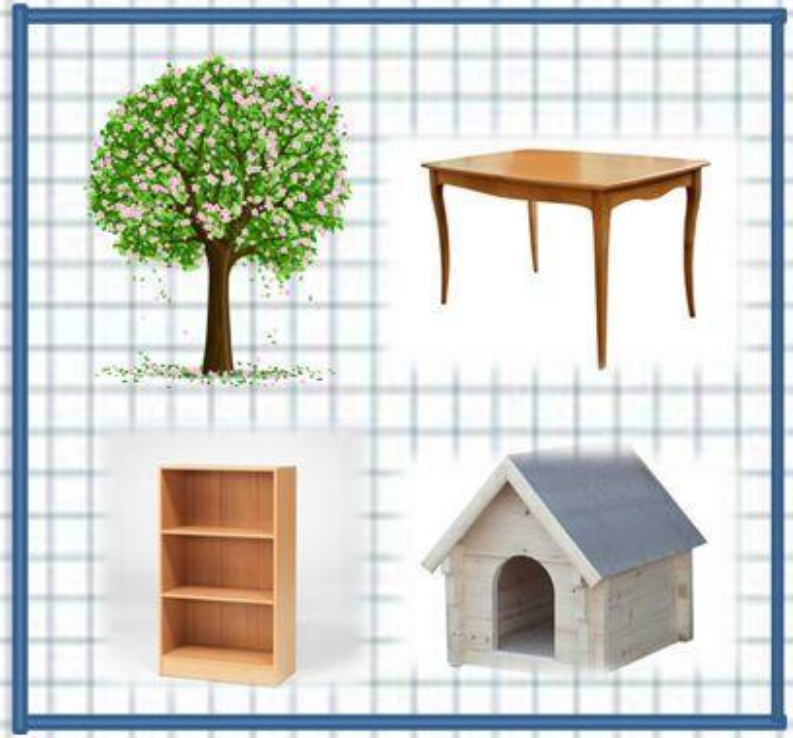

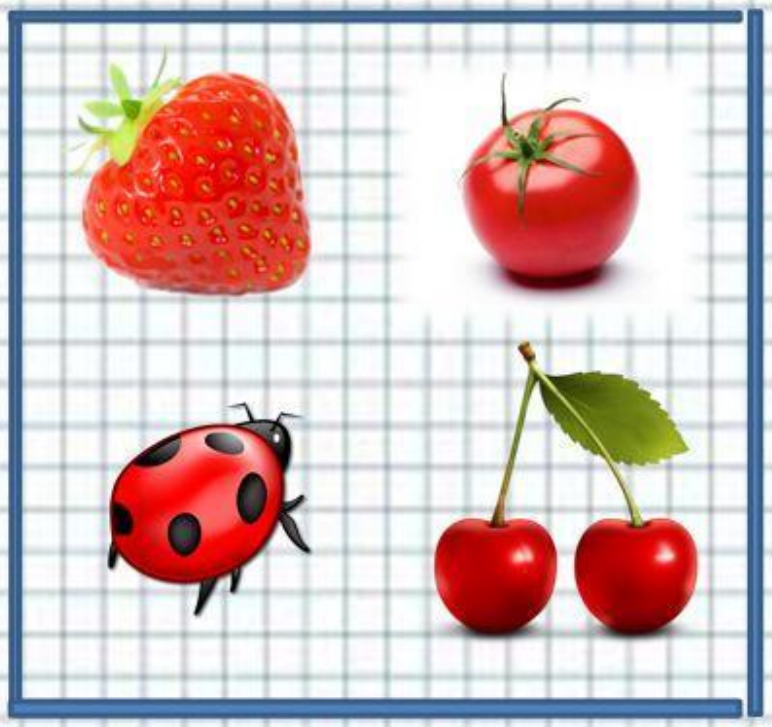

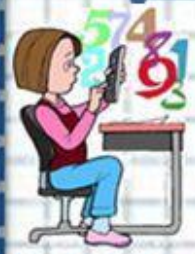

Какой признак объединяет предметы каждой группы?

MyShared

Умозаключение по аналогии

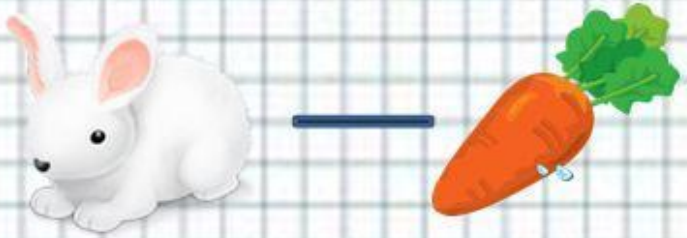

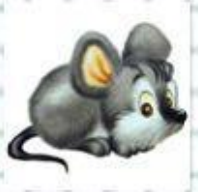

?

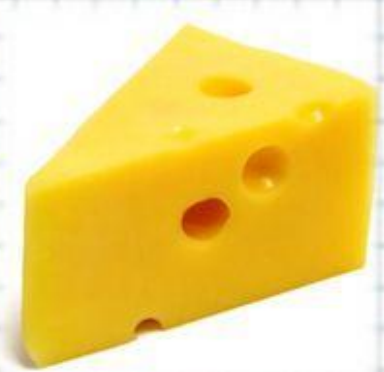

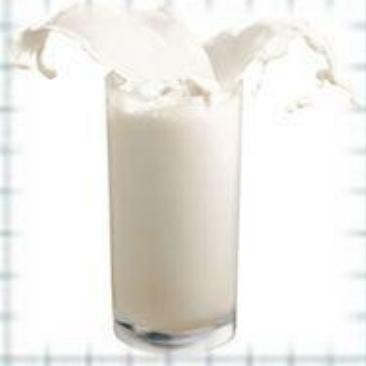

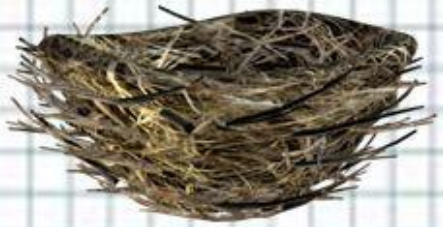

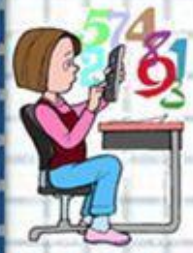

MyShared

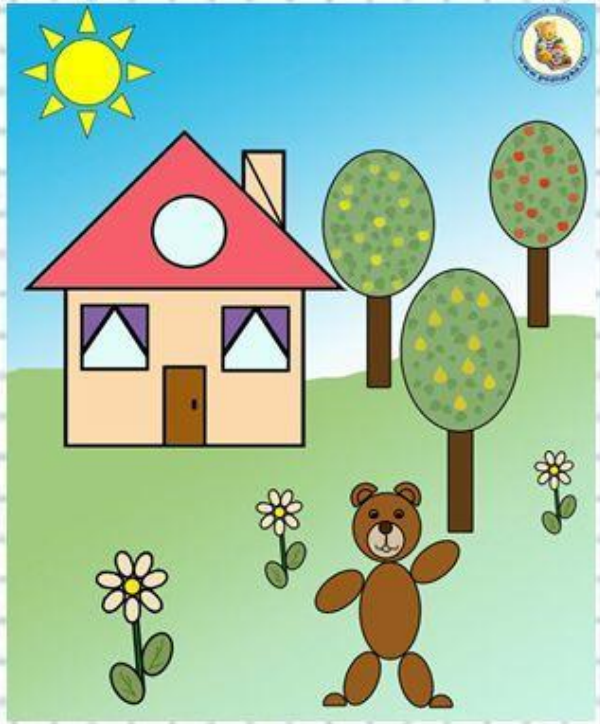

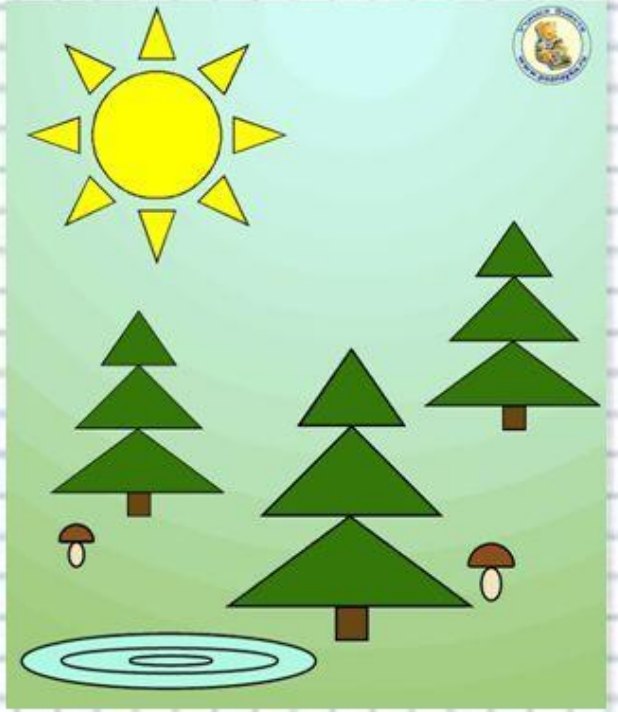

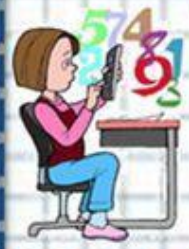

Покажи предмет, и назови из каких геометрических фигур он составлен

MyShared

Лабиринты

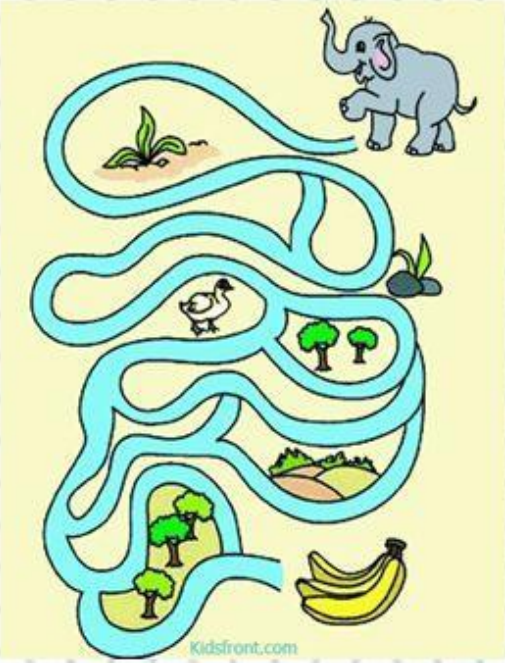

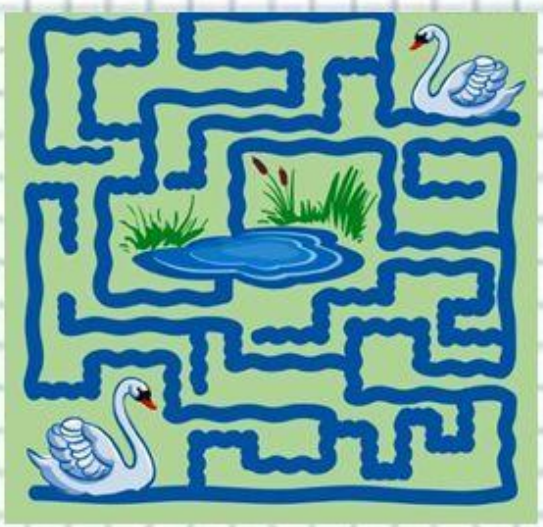

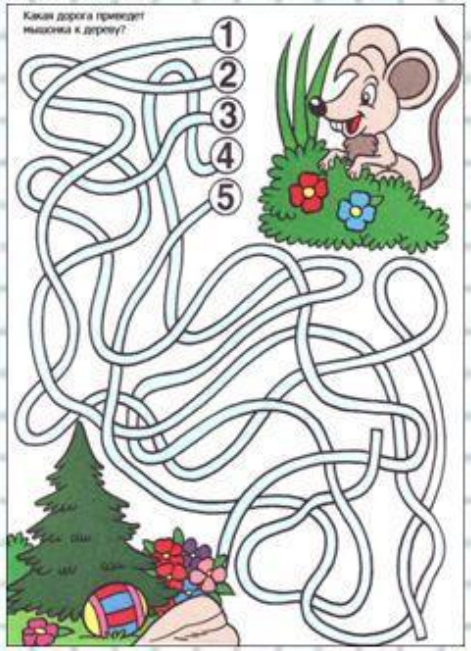

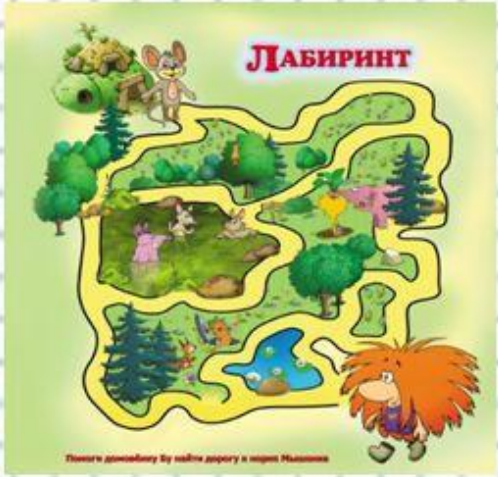

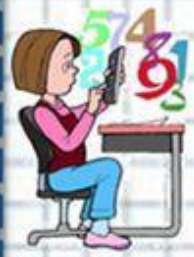

MyShared

Спасибо за внимание!

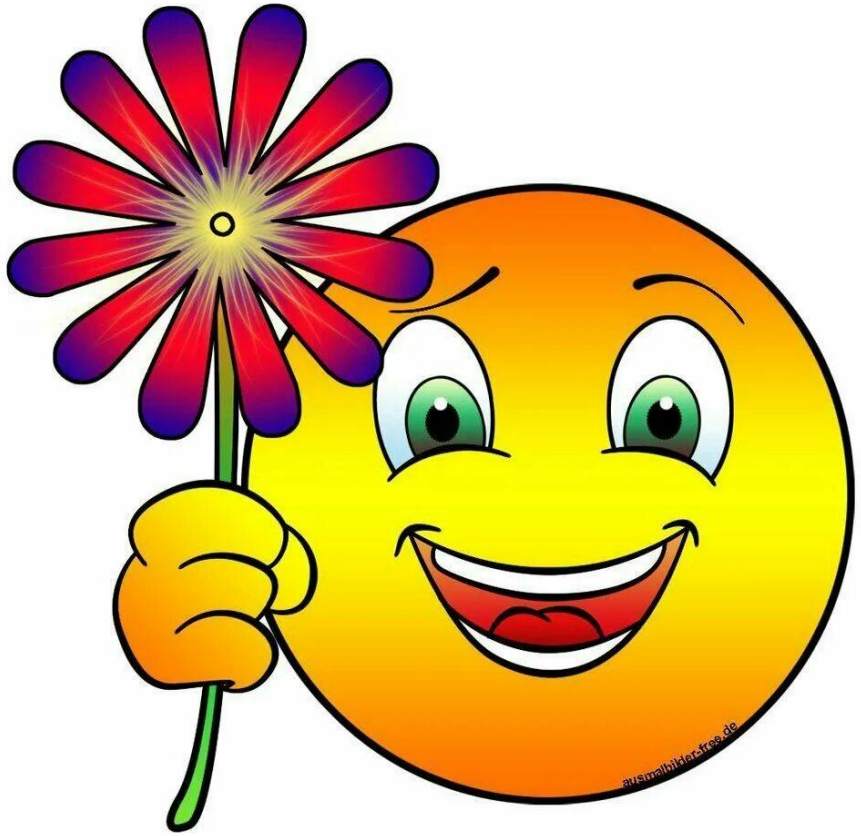

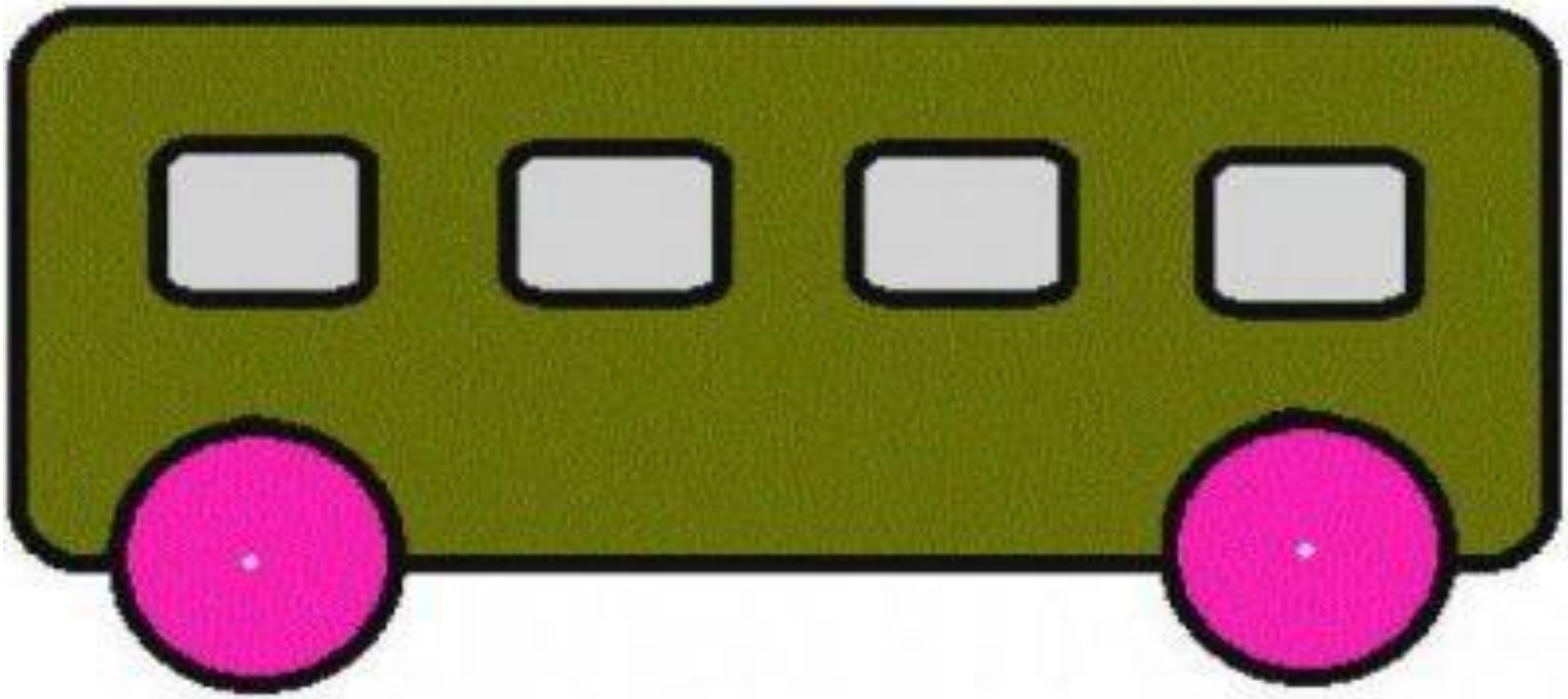

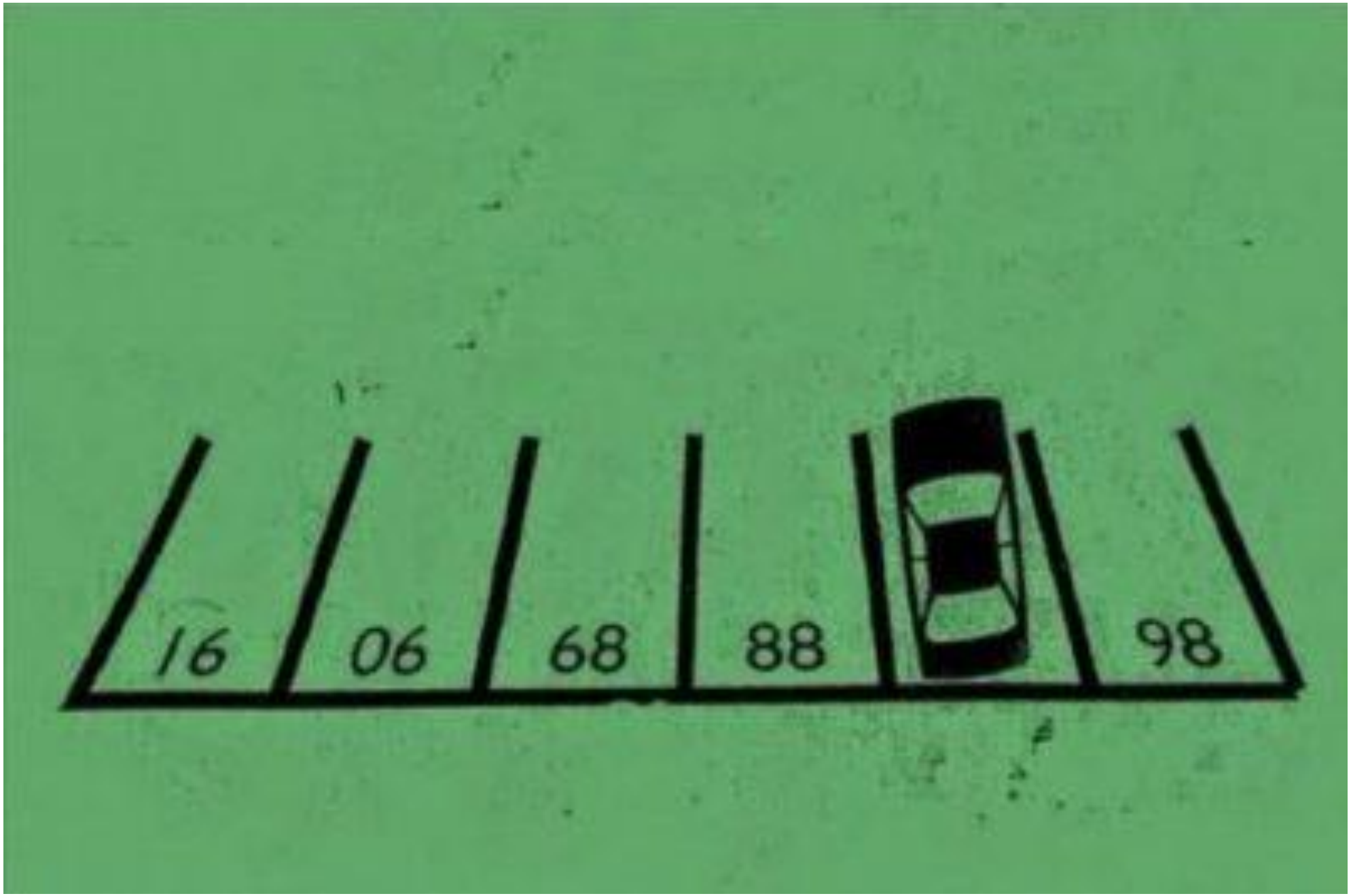
16
06
68
88
98

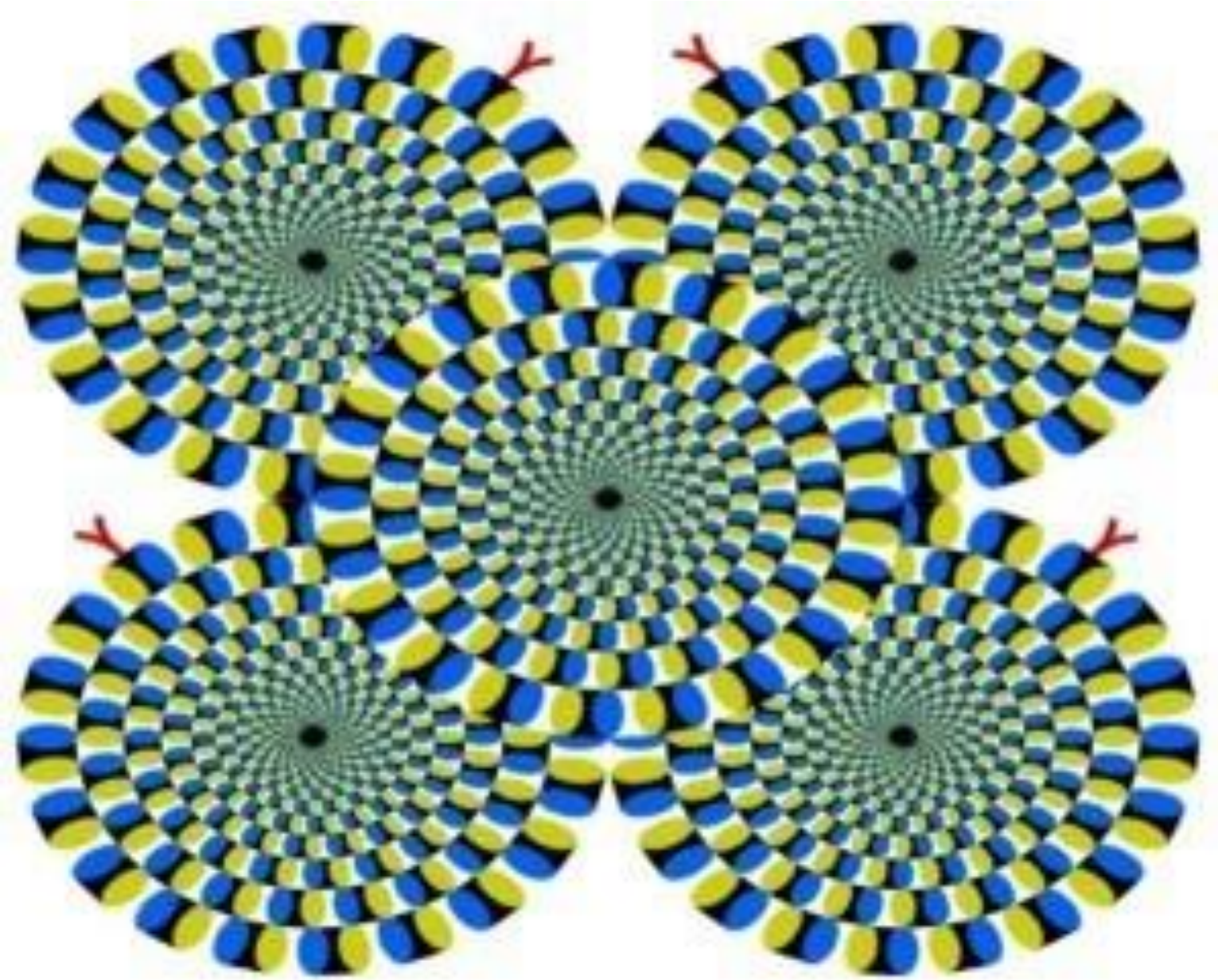

Можеш найти ошибку?

1 2 3 4 5 6 7 8 9 10 11 12 13 14 15 16 17 18 19 20

СМОЖЕТЕ РЕШИТЬ?

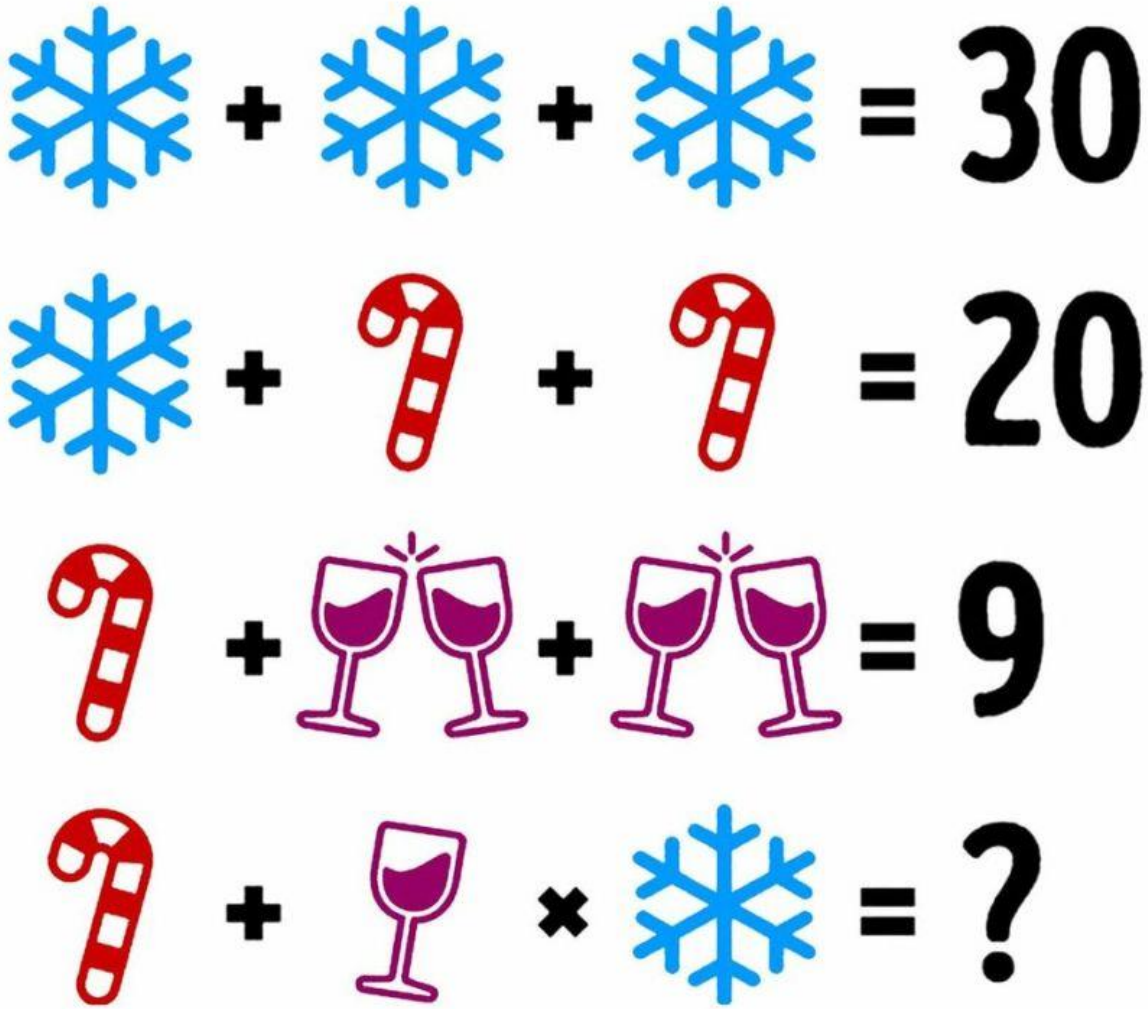